2015 सीसॅट पेपर II

खाली दिलेले परिच्छेद वाचा आणि प्रत्येक परिच्छेदावर आधारित विचारलेल्या प्रश्नांची उत्तरे नमूद करा. या प्रश्नांची उत्तरे परिच्छेदावर आधारित असली पाहिजेत.

Read the following passages and respond to the questions that follow each passage. Your responses should be based on the passages.

पुढील उतारा वाचून त्यावर आधारित 1 ते 5 प्रश्नांची उत्तरे द्या :

तेराव्या ते सोळाव्या शतकांदरम्यान युरोपातील सरंजामदार वर्गाने भूदासांच्या पिळवणुकीतून भरपूर धन कमावले. या साठवलेल्या भांडवलाचा नवनवीन बाबतीत विनियोग केला गेला. नवीन भूप्रदेश आणि मार्ग शोधणाऱ्या लोकांना त्यांनी आर्थिक पाठबळ दिले. कोलंबसने अटलांटिक महासागर ओलांडून नव्या जगाचा शोध लावला. वास्को द गामाने आफ्रिका खंडाला वळसा घालून भारत आणि पूर्वेशी व्यापाराचा सुरक्षित मार्ग शोधला. मॅगेलानच्या जहाजांच्या ताफ्यातील एक जहाज युरोपला परतल्यामुळे पृथ्वीला सागरी प्रदक्षिणा घालणे शक्य आहे हे सिद्ध झाले. साठवलेल्या भांडवलाचा आणखी एक उपयोग म्हणजे लिओनार्दो द व्हिन्सी, मायकेल अँजेलो आणि राफाएल सारख्या महान कलाकारांना आश्रयदाते मिळाले. या कलाकारांनी चित्रकला आणि शिल्पकलेत क्रांती घडवली आणि मानवी शरीराचे अतिशय तपशीलवार चित्रण केले. आपल्या कलेमध्ये मानवी शरीराचे चित्रण तंतोतंत व्हावे यासाठी द व्हिन्सीसारख्या कलाकारांनी शरीरशास्त्राचाही अभ्यास केला.

या काळात केवळ शरीरशास्त्राचाच विकास झाला असे नाही. परीस आणि अमृत यांच्या शोधात असणाऱ्या किमयेच्या अभ्यासकांना फॉस्फोरससारख्या मूलतत्त्वांचा शोध लागला आणि रसायनशास्त्राचा विकास झाला. कोपरनिकसने पृथ्वी नव्हे तर सूर्य हा आपल्या सूर्यमालेच्या केंद्रस्थानी आहे असा सिद्धांत मांडला. गॅलिलिओ आणि केपलरसारख्या वैज्ञानिकांनी त्याचे म्हणणे सिद्ध करण्यासाठी प्रायोगिक पद्धतीचा उपयोग केला. निसर्गरूपी ग्रंथ हा गणिताच्या भाषेत लिहिलेला आहे, असे त्यांना वाटत होते. वेगवेगळ्या शोधांखेरीज खुद्द शास्त्रीय पद्धतीचाही विकास या काळात होत गेला. वैज्ञानिक कल्पना मांडत, ती सिद्ध करण्यासाठी प्रयोग करत, प्रयोगाचा तपशील नोंदवत आणि या नोंदी त्या-त्या क्षेत्रात काम करणाऱ्या इतरांना चिकित्सेसाठी खुल्या ठेवत. माणसाकडे या जगात सुधारणा घडवण्यासाठी जवळजवळ अमर्याद क्षमता आहे, असे त्यांना वाटत होते. या काळात चर्च धर्मसंस्था जरी अतिशय श्रीमंत आणि शक्तिशाली असली, तरी नियतीवर आंधळा विश्वास ठेवत जगण्याला या लोकांनी नकार द्यायला सुरुवात केली आणि चिकित्सक वृत्तीचा उदय झाला.मानवतावादाच्या नवीन तत्त्वज्ञानाने माणसाच्या व्यक्तिगत क्षमता आणि प्रयत्नांवर भर दिला. युरोपीय अभ्यासकांनी अभिजात ग्रीक आणि रोमन ग्रंथांना पुनरुज्जीवित केले आणि गुटेनबर्गने विकसित केलेल्या छपाईच्या नव्या तंत्राच्या मदतीने त्यांना सगळीकडे लोकप्रिय केले. रेनेसां या शब्दाचा अर्थ आहे पुनरुज्जीवन. या सगळ्या एकमेकांत गुंतलेल्या प्रक्रियांना एकत्रपणे रेनेसां-पुनरुज्जीवन म्हणतात.

Read the following passage and answer the questions from 1 to 5 :

Between the thirteenth and the sixteenth century, European feudal lords accumulated large amounts of money by exploiting the serfs. The accumulated capital was put to newer uses. They gave financial support to explorers who discovered new lands and routes. Columbus crossed the Atlantic Ocean and discovered the New World. Vasco da Gama circumnavigated the African continent and discovered a safe trade route to India and the East. One of the ships in Magellan's fleet returned to Europe and proved that it was possible to circumnavigate the Earth. Another use of the accumulated capital was the patronization of great artists like Leonardo da Vinci, Michel Angelo and Raphael. These artists revolutionized the arts of painting and sculpture and represented the human body in great detail. Artists like Da Vinci also studied anatomy as it would help them represent the human body accurately in their art.

Anatomy was not the only science that evolved in this period. Alchemists who wanted to find the Philosophers' Stone and the Elixir of Life ended up discovering various new elements like Phosphorus and Chemistry evolved as a Science. Copernicus proposed that Sun and not Earth, was the centre of our solar system. Scientists like Kepler and Galileo used the experimental method to prove him right. They believed that the book of Nature was written in the language of Mathematics. Apart from the various discoveries, Scientific Method itself evolved in this period. Scientists proposed an idea, conducted experiments to prove it, recorded the proceedings of the experiment and kept the records open for scrutiny by others working in the field. They believed that man had an almost unlimited potential of changing the world for the better. Though the Church was immensely rich and powerful, people began to discard a life of blind belief in destiny and a Spirit of Inquiry evolved. The new ideology of Humanism emphasized the capacities and efforts of individual humans. European scholars revived the classical Greek and Roman texts and popularised them with the new technique of printing developed by Gutenberg. The word renaissance means revival. All these interrelated phenomena are collectively called the Renaissance.

1. **पुनरुज्जीवन म्हणजे**

अ. ग्रीक व रोमन साहित्याची सुरुवात
ब. चिकित्सक वृत्तीचा उदय
क. मानवतावादाचा विकास
ड. चर्च/धर्मसंस्थेचा ऱ्हास

वरीलपैकी योग्य विधाने कोणती?

(1) वरील सर्व
(2) ब, क आणि ड
(3) अ, ब आणि क
(4) ब आणि क

Renaissance means

a. Beginning of Greek and Roman literature
b. Rise of the Spirit of Inquiry
c. Development of Humanism
d. Decline of Church

Answer options :

(1) All of the above
(2) b, c and d
(3) a, b and c
(4) b and c

2. **वरील उताऱ्यानुसार कशाचा अंतर्भाव होतो?**

अ. व्यक्तीच्या भांडवलाचे महत्त्व
ब. व्यक्तीच्या प्रयत्नांचे महत्त्व
क. छपाईचे नवे तंत्र लोकप्रिय करणे
ड. माणसाच्या क्षमतेवर विश्वास

वर दिलेल्या विधानांपैकी कोणते विधान योग्य आहे?

(1) अ, ब आणि ड
(2) ब, क आणि ड
(3) ब आणि ड
(4) अ आणि क

According to the above paragraphs, what are the factors included in Humanism ?

a. Importance of individual capital
b. Importance of individual efforts
c. Popularisation of new printing technology
d. Belief in human potential

Which of the statements given above are correct ?

(1) a, b and d
(2) b, c and d
(3) b and d
(4) a and c

3. **पुढीलपैकी कोणते विधान योग्य आहे?**

अ. पूर्वी पृथ्वी सूर्यमालेच्या मध्यभागी मानली जायची.
ब. चर्चची श्रीमंती नंतर कमी झाली.

पर्यायी उत्तरे :

(1) फक्त अ
(2) फक्त ब
(3) कोणतेही नाही
(4) अ आणि ब दोन्ही

Which of the following statements is/are correct ?

a. Earlier the Earth was considered to be at the centre of the solar system.
b. The earlier rich church got impoverished later.

Answer options :

(1) a only
(2) b only
(3) Neither a nor b
(4) Both a and b

4. **वरील उताऱ्यानुसार कोणती विधाने सत्य आहेत?**

अ. विज्ञानाच्या विकासाचा कलांच्या विकासाशी निकटचा संबंध असतो.
ब. शरीरशास्त्राच्या अभ्यास चित्रकला व शिल्पकलेला आवश्यक आहे.
क. छपाई तंत्रज्ञानातील बदलांचा युरोपातील पुनरुज्जीवन घडवण्यात महत्त्वाचा सहभाग होता.
ड. भांडवल हे कला व वैज्ञानिक प्रगतीला चालना देऊ शकते.

पर्यायी उत्तरे :

(1) वरील सर्व विधाने सत्य आहेत.
(2) अ, क आणि ड सत्य आहेत, ब सत्य नाही.
(3) अ, ब आणि क सत्य आहेत, ड सत्य नाही.
(4) अ, ब आणि ड सत्य आहेत, क सत्य नाही.

From the paragraphs above, which of the following statements are true ?

a. Scientific development is closely connected with the development of arts.

b. Study of Anatomy is a must for the arts of painting and sculpture.

c. Changes in the printing technology played an important role in bringing about the European Renaissance.

d. Capital can initiate development in arts and sciences.

Answer options :

(1) All of the above are true. (2) a, c and d are true, b is not true.

(3) a, b and c are true, d is not true. (4) a, b and d are true, c is not true.

5. **पुढील विधानापैकी कोणती विधाने सत्य आहेत?**

अ. गुटेनबर्गने छपाईयंत्राचा शोध लावला.

ब. नवीन मार्ग शोधण्याकरता लागणाऱ्या आर्थिक पाठबळासाठी युरोपियन सरंजामदारांनी भूदासांची पिळवणूक केली.

पर्यायी उत्तरे :

(1) केवळ अ (2) केवळ ब

(3) दोन्ही नाहीत (4) अ आणि ब दोन्ही

Which one of the following statements islare true ?

a. Gutenberg invented the printing press.

b. The serfs were exploited by the European feudal lords to discover new routes.

Answer options :

(1) a only (2) b only

(3) Neither a nor b (4) Both a and b

पुढील उतारा वाचून त्यावर आधारित 6 ते 10 प्रश्नांची उत्तरे द्या :

मानवाला काही निसर्गदत्त हक्क असतात. जगातील सर्वच देशांमधील नागरिकांना ते प्राप्त झाले पाहिजेत या हेतूने ''मानवी हक्क'' ही संकल्पना आधुनिक काळात प्रचलित झाली. जीवित, उपजीविका यांच्या बरोबर भाषण, संघटना आणि धर्मश्रद्धा स्वातंत्र्य यांचा मानवी हक्कांमध्ये समावेश होतो. इंग्लंडमध्ये 1215 मध्ये ''मॅग्राकार्टा'' या नावाने ओळखला जाणारा कायदा संमत झाला. तेव्हापासून राज्यसंस्थेच्या अधिकारावर बंधने असावीत ही कल्पना जन्माला आली. 1628 मधील पिटीशन ऑफ राईट्स आणि 1689 मधील बिल ऑफ राईट्सने त्यात अधिक स्पष्टपणा आणला. अमेरिकन स्वातंत्र्य आणि अमेरिकेतील मूलभूत स्वातंत्र्याचा जाहीरनामा यातही मानवी हक्कांचे रक्षण हा ही हेतू होता.

1948 मध्ये संयुक्त राष्ट्रसंघाने मानवी हक्कांचा जाहीरनामा घोषित केला आणि त्याच वेळेस भारतास स्वातंत्र्य मिळाल्यामुळे संविधान तयार करण्याचे काम सुरू होते. घटनाकारांवर या जाहीरनाम्यातील तरतुदींचा प्रभाव होता आणि म्हणूनच त्यातील काही तरतुदी भारतीय राज्यघटनेच्या तिसऱ्या भागात केलेल्या आहेत. घटनेतील कलम 32 नुसार मानवी हक्क जे मूलभूत हक्क म्हणून नागरिकांना दिलेले आहेत त्यांचे उल्लंघन झाल्यास त्याविरूद्ध सर्वोच्च न्यायालयात दाद मागता येते. आंतरराष्ट्रीय दबाव व घडामोडीमुळे 1993 मध्ये भारतात मानवी हक्क संरक्षण कायदा पारित करण्यात आला. या कायद्यानुसार राष्ट्रीय व राज्य मानव हक्क आयोगांची स्थापना करण्यात आली. मानवी हक्कांचे उल्लंघन झाल्यास राष्ट्रीय किंवा राज्य मानव हक्क आयोगाकडे तक्रार करून दाद मिळू शकते.

भारतात स्त्रियांच्या मानवी हक्क उल्लंघन भरमसाठ प्रमाणावर होताना दिसते. स्त्रियांच्या मानवी हक्कांबाबत संवैधानिक तरतुदींबरोबर शासनाने विशेष कायदेही पारित केले असले तरी समाजाची मानसिकता ही पुरुषप्रधान असल्यामुळे स्त्रियांना दुय्यम स्थान दिले जाते. विख्यात अर्थतज्ज्ञ अमर्त्य सेन यांनी 1992 मध्ये ब्रिटिश जर्नलच्या अंकात ''मिसिंग वुमेन'' हा लेख लिहिला होता. त्यात त्यांनी दहा कोटी स्त्रिया हरवल्या असा उल्लेख केला होता. हरवल्या म्हणजे जन्माला येण्याआधीच गर्भावस्थेत स्त्री-गर्भ म्हणून त्यांची भ्रूणहत्या केली गेली. शिक्षण हे परिवर्तनाचे मोठे साधन आहे. त्या माध्यमातून स्त्रियांचे आर्थिक व सामाजिक सबलीकरण शक्य आहे. विशाखा खटल्यात सर्वोच्च न्यायालयाने लैंगिक छळाबाबत दिलेल्या निर्णयाची अंमलबजावणी आजही बहुतांश रोजगाराच्या ठिकाणी लागू झालेली नाही. म्हणून समाजात आणि विशेषत: महिलांमध्ये महिलांविषयक कायद्यांची जागृती करणे गरजेचे आहे.

Read the following passage and answer the questions from 6 to 10 :

Human possesses some rights given by nature itself. The concept of "Human Rights" is developed in modern era with the object to provide them to the citizens of all countries around the world. Human Rights include right to life, livelihood alongwith speech, association and religious belief. During 1215 the law known as "Magna Carta" was passed in England. Since then the concept of control over the rights of the State took birth. It was more explained due to the Petition of Rights of 1628 and Bill of Rights of 1689. The object behind the American freedom and American declaration on fundamental freedom was also to protect the human rights.

In 1948 the Universal Declaration on Human Rights was made by the United Nations and at the same time framing of the Constitution of India was going on due to Indian Independence. The framers of the Constitution were influenced by the provisions of this declaration and hence some of the provisions of the said declaration are made in the third part of the Constitution of India. As per Article 32 of the Constitution, if the human rights which are given as fundamental rights to the citizens get violated, it

can be challenged in the Supreme Court. Due to international pressure and developments the Protection of Human Rights Act was passed in India in the year 1993. The National and State Human Rights Comnlissions were established by this Act. If human rights are violated, recourse can be made to filing a complaint to the National or State Human Rights Commission.

The rampant violation of human rights of women can be seen in India. Though the Constitutional provisions regarding human rights of women are made alongwith special laws made by Government, due to social mentality of male dominance, women are given secondary status. Well known economist Mr. Amartya Sen had written an article "Missing Women" in a British Journal in the year 1992, where he mentioned that ten crore women are lost. Lost means they were killed before taking birth as female foeticide. Education is a big tool for change. Economic and social empowerment of women can be done through that means. The decision given by Supreme Court in Vishakha case has not been yet implemented at the major places of employment, hence the awareness of women laws is essential in the society and especially among women.

6. **योग्य वाक्य निवडा.**

अ. सर्व मानवी हक्क हे कायदेशीर हक्क आहेत.

ब. सर्व मानवी हक्क हे मूलभूत हक्क आहेत.

क. सर्व मूलभूत हक्क हे मानवी हक्क आहेत.

पर्यायी उत्तरे :

(1) फक्त अ बरोबर आहे (2) अ आणि ब दोन्ही बरोबर आहेत

(3) फक्त क बरोबर आहे (4) सर्व बरोबर आहेत

Choose the correct statement.

a. All human rights are legal rights.

b. All human rights are fundamental rights.

c. All fundamental rights are human rights.

Answer options :

(1) Only a is correct (2) Both a and b are correct

(3) Only c is correct (4) All are correct

7. **पुढीलपैकी कोणते विधान योग्य आहे?**

अ. स्त्रियांचे मानवी हक्क उल्लंघन फक्त स्त्रियांचे शिक्षण रोखू शकते.

ब. दुसऱ्या कोणाही पेक्षा स्त्रियांनी महिलाविषयक कायद्यांबाबत अधिक जागृत असावयास हवे.

पर्यायी उत्तरे :

(1) फक्त अ (2) फक्त ब

(3) कोणतेही नाही (4) अ आणि ब दोन्ही

Which of the following statements islare correct ?

a. Education of women alone can prevent violation of their human rights.

b. Women should be more aware of the women laws than anyone else.

Answer options :

(1) a only (2) b only

(3) Neither a nor b (4) Both a and b

8. **पुढीलपैकी कोणते विधान योग्य आहे?**

अ. मानवी हक्कांच्या उल्लंघनाविरुद्ध लगेच सर्वोच्च न्यायालयात दाद मागता येते.

ब. अमेरिकनांना स्वातंत्र्य मानवी हक्कांच्या रक्षणाकरताच मिळाले.

पर्यायी उत्तरे :

(1) फक्त अ (2) फक्त ब

(3) कोणतेही नाही (4) अ आणि ब दोन्ही

Which of the following statements is/are correct ?

a. Violation of human rights can immediately be challenged in the Supreme Court.

b. The Americans got independence only to protect the human rights.

Answer options :

(1) a only (2) b only

(3) Neither a nor b (4) Both a and b

9. **सर्व मूलभूत अधिकार हे**
   (1) वैश्विक जाहीरनाम्याचे भाग आहेत.
   (2) फक्त सर्वोच्च न्यायालयाकडून अंमलबजावणी होऊ शकतात.
   (3) सर्व व्यक्तींना दिलेले असून ते त्यांचे उल्लंघन झाल्यास दाद मागू शकतात.
   (4) वरीलपैकी कोणतेही नाही.

   All fundamental rights are
   (1) Part of universal declarations
   (2) Enforceable by Supreme Court only
   (3) Given to all persons and they can challenge its violation
   (4) None of the above

10. **महिला सबलीकरण यामुळे होऊ शकते.**
   (1) सक्तीचे कायदे तयार करून
   (2) वैश्विक जाहीरनाम्याच्या माध्यमातून
   (3) सर्वोच्च न्यायालयाच्या निर्णयांमुळे
   (4) वरीलपैकी एकही नाही.

   Women empowerment can be done
   (1) by making strict laws
   (2) through universal declarations
   (3) by Supreme Court decisions
   (4) None of the above

पुढील उतारा वाचून त्यावर आधारित 11 ते 15 प्रश्नांची उत्तरे द्या :

प्रेम करणे चांगलंही आहे कारण ते करणं कठीण असतं. एका माणसाने दुसऱ्या माणसावर प्रेम करणे ही बहुतेक आपल्यावर सोपवलेली व आपली अंतिम परीक्षा घेणारी तसेच आपल्या क्षमतेचा पुरावा देणारी सर्वात कठीण जबाबदारी आहे. इतर सर्व कामे ही फक्त प्रेमाची तयारी म्हणूनच करायची असतात. सर्वच बाबतीत नवोदित असलेल्या, ज्यांच्यात अजून प्रेम करण्याची ताकद नाही, अशा तरुण माणसांनी म्हणूनच प्रेम करायला शिकले पाहिजे, त्यांनी स्वत:च्या सर्वस्वानिशी, एकाकी, आतुर आणि अधिकाधिक स्पंदनशील होत जाणाऱ्या हृदयासोबत स्वत:ची सर्व ताकद एकवटून प्रेम करणे शिकायला हवे. परंतु प्रेम शिकण्याचा कालखंड नेहमीच लांब पल्ल्याचा, एकांताचा व जीवनाचा मोठा भाग व्यापणारा असतो. प्रेम करणाऱ्या व्यक्तिसाठी एकांत म्हणजे एकप्रकारे उच्च पातळीचा व सखोल असा एकटेपणाचा अनुभव असतो. मुळातच प्रेम म्हणजे दुसऱ्यात विरघळून जाणे, स्वत:ला समर्पित करणे, किंवा त्याच्याशी एकात्म होणे नव्हे (कारण स्वत:ला नीट न ओळखणारी, अपरिपक्व आणि अजूनही एकस्पंद नसलेली दोन माणसे एक कशी होवू शकतील?) प्रेम ही तुम्हाला परिपक्व होण्यासाठी, स्वत:च्या व्यक्तिमत्त्वाला पूर्णत्वाकडे नेण्यासाठी, स्वत:चे असीम विस्तारण्यासाठी, दुसऱ्यांसाठी अवघे विश्व बनण्याची उच्च प्रेरणा देणारी गोष्ट आहे. प्रेम विशाल आहे. ते माणसाकडून फार मोठ्या अपेक्षा करते. ते माणसाची निवड करते आणि त्याला तपस्या करावयास लावते. केवळ या दृष्टीने स्वत:ला घडवण्याच्या कामात स्वत:ला गुंतवून घेताना (रात्रंदिवस लक्षपूर्वक ऐकत व स्वत:वर घणाचे घाव घालत) तरुणांनी स्वत:ला दूर ठेवले पाहिजे (कारण त्यांना अजूनही खूप, खूप लांब जायचे आहे व त्यासाठी स्वत:ची सर्व ताकद वापरायची आहे.) प्रेम जीवनाचे अंतिम स्वरूप आहे. ते एका आयुष्यात पूर्णत्वाला जाईल असे नाही.

Read the following passage and answer the questions from 11 to 15 :

It is also good to love: because love is difficult. For one human being to love another human being: that is perhaps the most difficult task that has been entrusted to us, the ultimate task, the final test and proof, the work for which all other work is merely preparation. That is why young people, who are beginners in everything, are not yet capable of love: it is something they must learn. With their whole being, with all their forces, gathered around their solitary, anxious, upward-beating heart, they must learn to love. But learning-time is always a long, secluded time ahead and far on into life, is: solitude, a heightened and deepened kind of aloneness for the person who loves. Loving does not at first mean merging, surrendering, and uniting with another person (for what would a union be of two people who are unclarified, unfinished, and still incoherent ?), it is a high inducement for the individual to ripen, to become something in himself, to become world, to become world in himself for the sake of another person; it is a great, demanding claim on him, something that chooses him and calls him to vast distances. Only in this sense, as the task of working on themselves ("to hear keenly and to hammer day and night"), may young people use the love that is given to them. Merging and surrendering and every kind of communion is not for them (who must still, for a long, long time, save and gather themselves); it is the ultimate, is perhaps that for which human lives are as yet barely large enough.

11. **लेखकाच्या विचारानुसार दुसऱ्या व्यक्तिवर प्रेम करणे कठीण काम आहे कारण,**
   अ. कोणत्याही हेतूशिवाय वा ध्येयाशिवाय कोणीही दुसऱ्या व्यक्तीवर प्रेम करू शकत नाही.
   ब. ते प्रेमाची अंतिम परीक्षा आहे. ज्याच्यासाठी प्रत्येक व्यक्तीला इतर सर्व कामे करून स्वत:ला तयार करावे लागते.
   क. ते शिकायला खूप वेळ लागतो आणि धीर धरून चिकाटीने काम करत रहाणे कठीण असते.
   ड. त्यासाठी व्यक्तीला स्वत:च्या सर्व शक्ती एकवटाव्या लागतात व इतर कामे करण्याचे कष्ट करावे लागतात.

   पर्यायी उत्तरे :

(1) फक्त ब (2) ब आणि क
(3) अ वगळता सर्व (4) क आणि ड

According to writers' thinking to love another person is a difficult task because

a. one cannot love another person without any purpose or aim.
b. it is the final examination for which human being prepares oneself after doing all other tasks.
c. it takes a long time to learn it and it is difficult to work with courage and perseverance.
d. it requires a person to gather all his/her energies and strive for completing all other tasks.

Which of the above statements is/are correct reasonls ?

(1) b only (2) b and c
(3) All but a (4) c and d

12. प्रेम करायला कोणीही कसे शिकतो?

(1) प्रेम करण्याची क्षमता विकसित करण्यासाठी व्यक्तीला फार मोठा काळ तर कधी जीवनभर एकटे रहावे लागते.
(2) व्यक्ती दुसऱ्यात विरघळणे, समर्पित होणे आणि त्या व्यक्तीशी एकात्म होणे टाळून प्रेम शिकते.
(3) ज्याप्रमाणे अंतिम परिक्षेला सामोरे जाण्यासाठी कष्टाने काम केले जाते त्याप्रमाणे व्यक्ती प्रेम करायला शिकते.
(4) व्यक्ती त्याग करून आणि गरजू व्यक्तींसाठी कष्टाने काम करून प्रेम करायला शिकते.

How does one learn to love ?

(1) Person has to remain alone for a long time or may be for all life for developing capacity to love.
(2) Person learns to love by avoiding merging, surrendering and uniting with another person.
(3) Person learns to love by working hard as if she or he is preparing to appear for the final examination.
(4) Person learns to love by doing sacrifices and working hard for other persons who are needy.

13. ''दुसऱ्यांसाठी स्वत:च अवघे विश्व बनणे म्हणजे प्रेम करणे,'' असे लेखक लिहितो तेव्हा त्याला काय म्हणायचे असावे?

(1) या विधानातून लेखक स्वत:चे प्रेम म्हणजे दुसऱ्यात विरघळणे नव्हे, स्वत:ला समर्पित करणे नव्हे किंवा दुसऱ्याशी एकात्म होणे नव्हे या युक्तिवादाचा विरोध करतो आहे.
(2) लेखक सुचवत असावा की स्वत:चे व्यक्तिगत जीवन दुसऱ्या व्यक्तिसाठी समर्पित केले तर तो किंवा ती कायम सुखी राहील.
(3) लेखक सुचवत असावा की स्वत:चे परिप्रेक्ष्य व्यापक करून दुसऱ्या व्यक्तीवर विनाशर्त प्रेम करावे.
(4) लेखकाचा युक्तिवाद असा आहे की जेव्हा व्यक्ती दुसऱ्या व्यक्तीवर प्रेम करते तेव्हा ती दुसऱ्या व्यक्तीला स्वत:ची मानते आणि म्हणूनच ती या दुसऱ्या व्यक्तीला आयुष्यभर समाधानी ठेवू शकते.

What may the writer be wanting to say when he writes, "to love means to become world in himself for the sake of another person" ?

(1) Writer contradicts with his argument that love does not mean merging, surrendering or uniting with another person.
(2) Writer suggests that a person should surrender his or her personal life for another person so that she or he could be happy for ever.
(3) Writer might be suggesting that a person should expand her or his perspective towards another person unconditionally.
(4) Writer argues that when a person loves another person then she or he considers that she or he possesses that person and therefore she/he can keep him or her happy throughout life.

14. लक्षपूर्वक ऐकण्याने व घणाचे घाव सोसण्याने तरुण व्यक्ती कशाप्रकारे प्रेम करायला सक्षम होऊ शकतील?

(1) लक्षपूर्वक ऐकणे व घणाचे घाव सोसणे व्यक्तीला प्रेम शिकायला व नंतर दुसऱ्या व्यक्तीवर प्रेम करायला सबळ करते.
(2) लक्षपूर्वक ऐकणे व घणाचे घाव सोसणे व्यक्तीला स्वत:च्या आत डोकावून स्वत:बाबत जागरूक व्हायला व परिपूर्णता प्राप्त करायला मदत करते.
(3) एकमेकांवर प्रेम करण्यासाठी एकत्र येऊ पाहणाऱ्या दोन व्यक्तींनी स्वत:बाबत जागरूक व्हायला हवे आणि कष्टाने काम करून स्वत:ची विश्वे एकमेकांसाठी व्यापक केली पाहिजेत.
(4) लक्षपूर्वक ऐकण्यातून व घणाचे घाव सोसण्यातून व्यक्तीला स्वत:बाबत जागरूक व्हायला आणि दुसऱ्यावर प्रेम करायला लागणाऱ्या क्षमता प्राप्त करायला मदत होत असावी.

How will young persons become capable of loving another person by hearing keenly and getting hammered ?

(1) Hearing keenly and hammering makes a person capable of learning to love and then love another person.
(2) Hearing keenly and hammering helps a person to look into one's inner self and become aware of it and attain perfection by spending time alone.
(3) Both persons aiming to love each other should become aware of their own innerself and by working hard they expand their world for each other.

(4) Hearing keenly and hammering might be helping one to be aware of one's self and acquire all capabilities required for loving another person by self developing.

15. लेखक लिहितो, ''...प्रेम करायला शिकण्यासाठी प्रत्येकाला बराच मोठा काळ तर कधी पूर्ण जीवन एकाकी व्यतीत करावे लागते...''. याचा अर्थ – लेखक असे गृहीत धरतो की ...

अ. इतरांच्या सहवासात गोष्टी शिकणे शक्य होत नाही कारण इतर व्यक्ती आपले विचार प्रभावित करतात.

ब. एकांतात व्यक्तीला स्वत:च्या व्यक्तिगत अनुभवांवर चिंतन व त्यांचे परीक्षण करायला वेळ मिळतो.

क. एकांतवास व्यक्तीला प्रेमाचा वेगळा अर्थ विचारात घेणाऱ्या, जो तिच्या स्वत:च्या अर्थाशी जुळत नाही, अशा व्यक्तींपासून सुरक्षित ठेवतो.

ड. एकांतवास व्यक्तीला स्वत:च्या आतल्या आवाजाचे काळजीपूर्वक श्रवण करण्याची, स्वत:चे जग विशाल करून प्रेम करायला सक्षम होण्याची मुभा देतो.

यापैकी कोणते/ती गृहीतक/के परिच्छेदाच्या संदर्भात अंतर्निहित आहेत?

(1) ड वगळता कोणतेही अंतर्निहीत नाही.

(2) क व ड वगळता सर्व अंतर्निहीत आहेत.

(3) फक्त ब अंतर्निहीत आहे.

(4) ड वगळता सर्व अंतर्निहीत आहेत.

Writer writes, " ... for learning to love one needs to spend long time or may be life in seclusion ...". This means that he assumes that,

a. it is not possible to learn things in the presence of other persons as they influence our thoughts.

b. in seclusion a person gets time to reflect and examine his or her personal experiences.

c. seclusion protects a person from other persons nurturing different meaning of love, that is not matching with her or his meaning of love.

d. Seclusion allows a person to listen carefully to one's inner voice, widen one's world for becoming capable of loving.

Which of the assumption/s islare implicit in the paragraph ?

(1) None except d is not implicit, (2) All but c and d are implicit.

(3) Only b is implicit. (4) All except d are implicit.

पुढील उतारा वाचून त्यावर आधारित 16 ते 20 प्रश्नांची उत्तरे द्या :

एकूणच वृद्धी व स्पर्धेत चढाओढीचा लाभ यासाठीच नव्हे तर भारताचा भविष्यातील विकास हा शाश्वत व सर्वसमावेशक होण्याच्या दृष्टीने भारतात नवोपक्रम किंवा नवता ही अत्यंत महत्त्वाची भूमिका बजावणार आहे. आपल्या देशात आरोग्य, शिक्षण, शेती, ऊर्जा आणि कौशल्ये या अत्यंत महत्त्वाच्या विभागामध्ये गरजपूर्तीचा अभाव दिसून येतो. लोकसंख्येच्या दृष्टीनेही या देशात अनेक आव्हाने आहेत. उदा. 55 कोटी लोकसंख्या ही 25 पेक्षा कमी वयोगटात मोडणारी असल्याने त्यांना संधीची उपब्धता करून देणे आवश्यक तर आहेतच, त्याबरोबरच आत्यंतिक दारिद्र्यात अडकलेल्या कोट्यावधी नागरिकांना दारिद्र्यरेषेच्या वरती आणणे ही तातडीची गरज आहे.

नवोपक्रम (Innovation) हेच या अत्यंत दबावात्मक आव्हांनाना सामोरे जाण्यासाठीचे उत्तर आहे व सर्वच उपक्रमांचा केंद्रबिंदू आहे. ज्ञानाधारित अर्थव्यवस्था तयार होत असताना त्यातून निर्माण होणाऱ्या लाभांचे वितरण होण्यासाठीही संधी संरचना निर्मिती अशाच नवोपक्रमातून होत असते. सर्वसामान्यांच्या आवाक्यातील परवडण्याजोगे उपाय नावीन्यपूर्ण व्यावसायिक प्रतिमाने किंवा प्रक्रिया यातूनच सर्वसामान्य नागरिकांना सेवा प्राप्त करून घेणे सुलभ जात असते व कामाच्या परंपरागत मार्गांपलीकडे जावून अधिकाधिक लोक विकासप्रक्रियेमध्ये सहभागी होत असतात.

तथापि आपली एकमेव गरज म्हणजे नवोपक्रमाच्या नव्या प्रतिमानाचा शोध घेणे ज्याचा भर हा सर्वसामान्यांना परवडणारा व सर्वसमावेशक वृद्धी बरोबर त्रिकोणाच्या सर्वात खाली असलेल्या कमी उत्पन्न असणाऱ्यांना दारिद्र्यातून व अभाव स्थितीतून वरती काढणे हा असेल.

दुर्दैवाची गोष्ट म्हणजे मागील कितीतरी दशकांत नवोपक्रम व संशोधन यांनी विकसितांच्या मागणीलाच प्राधान्य दिले. श्रीमंतांच्या इच्छापूर्तीवरच अधिक भर दिला असून बौद्धिकता व भांडवल यांची संपूर्ण व्यवस्था त्यांचे समाधान करण्यासाठीच वापरली जात आहे. भारताला हा मार्ग स्वीकारता येणार नाही. त्यापेक्षा आपल्या देशातील संशोधन नवोपक्रमांनी गरिबांवर आणि गरीब जनतेच्या अत्यावश्यक गरजावर लक्ष केंद्रित करण्याची गरज आहे. परंपरागत जुना सधन उपभोगाचा दृष्टिकोन आता चालणार नाही.

आपली प्रचंड लोकसंख्या आणि त्यांच्या अमाप गरजा लक्षात घेता आपल्या नवोपक्रमांनी दुर्मीळ संसाधने काटकसरीनेच वापरली पाहिजेत व सर्वांना परवडणारी आणि पर्यावरणदृष्ट्या शाश्वत अशी आपली संशोधन व नवतेची दिशा असावी. भारताचे राष्ट्रीय नवता महामंडळाचे कामकाजही हीच विचारसरणी दाखवते. विकसित भारतासाठी लोकांचे-लोकांसाठी-लोकांनी तयार केलेले नवतेचे प्रतिमान विकसित करण्याचा त्यांचा प्रयत्न आहे. ज्ञाननिर्मितीत जेथे लोकच लाभार्थी आहेत अशाच सर्वसमावेशक दृष्टिकोनातूनच आपण अधिकाधिक शाश्वत विकासाचे प्रतिमान निर्माण करू शकू.

Read the following passage and answer the questions from 16 to 20 :

Innovation is going to be critical for India not only for growth and competitive advantage, but also to ensure that our future development is sustainable and inclusive. Our country faces a range of unmet needs related to critical areas such as health, education, agriculture, energy and skills. It also faces immense challenges related to demography, with 55 crore below the age of 25 for whom opportunities must be provided, disparity, driven by the multiple deprivations of class, caste, gender, and region, and the challenge of development, with the urgent need to lift crores of citizens out of dire poverty.

Innovation is going to central to providing an answer to these most pressing challenges and for creating oppodunity structures for sharing the benefits of the emerging knowledge economy. Affordable solutions, innovative business models, or processes which ease delivery of services to citizens will allow more people to join the development process and also enable looking beyond the conventional way of doing things.

However, our unique needs call for a new model of innovation that focuses on affordability and inclusive growth and lifts people at the bottom of the pyramid out of poverty and deprivation. For decades, the trajectory of innovation has reflected the priorities of the developed world focusing more on the desires of the rich, and directing ecosystem of talent and capital to satisfy them. India cannot follow that path. Our innovation must instead focus on the poor, and their most essential wants. The old consumption-intensive approaches cannot work, given the sheer scale of our needs and our vast population. Instead our innovation needs to be frugal with scarce resources, affordable for our poorest citizens and environmentally sustainable. The work of India's National Innovation Council reflects this thinking. Their effort has been aimed at creating an Indian model of Innovation, of the people, by the people and for the people. Only through this inclusive approach where people are beneficiaries in knowledge creation and generation can we hope to create more sustainable models of development.

16. भारतात कौशल्य विकासाचा कार्यक्रम महत्वाचा आहे कारण

(1) भारत एक कृषिप्रधान देश आहे व येथे गरजपूर्तींचा अभाव आहे.

(2) सेवा क्षेत्राकडून जवळ जवळ 50% राष्ट्रीय उत्पन्न प्राप्त होते.

(3) भारताची लोकसंख्या खूप मोठी आहे व बहुतांशी दारिद्र्य रेषेच्या खाली आहे.

(4) तरुण लोकसंख्येस संधी उपलब्ध करून देणे आवश्यक आहे.

Skill development programme is important for India because

(1) India is an Agrarian Economy with a lot of unmet needs.

(2) Services sector contributes around 50% of the Gross Domestic Product.

(3) India has a large population, the majority being in dire poverty.

(4) Young population needs to be provided with opportunities.

17. पुढीलपैकी कोणते विधान योग्य आहे?

अ. आत्तापर्यंत आपण केवळ पुढारलेल्या राष्ट्रांच्या गरजा पुरविल्या.

ब. सध्याच्या आपल्या विकासाच्या मॉडेलने आपल्या पर्यावरणाचा ऱ्हास झाला.

पर्यायी उत्तरे :

(1) फक्त अ (2) फक्त ब

(3) कोणतेही नाही (4) दोन्ही अ आणि ब

Which of the following statements is/are correct ?

a. So far we have been meeting the needs of developed countries only.

b. Our present model of development has degraded our environment.

Answer options :

(1) a only (2) b only

(3) Neither (4) Both a and b

18. पुढीलपैकी कोणते विधान योग्य आहे?

अ. सर्वंकष विकासासाठी आपण गरिबी व लोकसंख्येवर लक्ष केंद्रित करायला हवे.

ब. कमीत कमीतून अधिकाधिक उत्पादनाचा आपण प्रयत्न केला पाहिजे.

पर्यायी उत्तरे :

(1) फक्त अ (2) फक्त ब

(3) कोणतेही नाही (4) दोन्ही अ आणि ब

Which of the following statements is/are correct ?

a. For an all-round development we should concentrate on our poverty and population.

b. We should try to produce more and more with less and less.

Answer options :

(1) a only (2) b only

(3) Neither (4) Both a and b

19. पुढीलपैकी कोणते विधान योग्य आहे?

अ. विना नवता आपण विकास साधू शकत नाही.

ब. आत्तापर्यंत भारताचा विकास सर्वंकष नव्हता.

पर्यायी उत्तरे :

(1) फक्त अ (2) फक्त ब

(3) कोणतेही नाही (4) दोन्ही अ आणि ब

Which of the following statements is/are correct ?

a. Without innovation, we cannot progress.

b. So far the development in India was not inclusive (all encompassing).

Answer options :

(1) a only (2) b only

(3) Neither (4) Both a and b

20. पुढीलपैकी कोणते विधान चुकीचे आहे?

अ. आत्तापर्यंत आपण नक्काकडे पुरेसे लक्ष पुरवित नव्हतो.

ब. लोकांच्या सहभागानेच आपण शाश्वत विकास गाठू शकू.

पर्यायी उत्तरे :

(1) फक्त अ (2) फक्त ब

(3) कोणतेही नाही (4) दोन्ही अ आणि ब

Which one of the following statements is incorrect ?

a. We have not been adequately innovative so far.

b. Unless the people join in, we cannot have sustainable development

Answer options :

(1) a only (2) b only

(3) Neither (4) Both a and b

पुढील उतारा वाचून त्यावर आधारित 21 ते 25 प्रश्नांची उत्तरे द्या :

एरोसोल म्हणजे वायुतील द्रवरूपांचे अपस्करण (धुके आणि बहुतांश तुषार) आणि वायुरूपांतरित घन (धूर). सूक्ष्मदर्शकामुळे ती बघितल्या जाऊ शकण्याइतके ते कण मोठे असतात. द्रवरूपाने होणारे विघटन म्हणजे इमल्शन्स होय (जसे कि दूध). एरोसोल तयार करण्याची प्रक्रिया शिंक (जी एरोसोल तयार करते) येण्याइतकी सोपी असू शकते. प्रायोगिक आणि व्यावसायिक तत्त्वांवर बहुतांश पद्धती वापरल्या गेल्या आहेत.

रासायनिक अवक्षेपण कधीकधी श्लेश्मात्र निर्माण करते. सिल्वर आयोडाइडसारखे तयार झालेले अवक्षेप पेप्टीकरणाच्या समावेशामुळे (उदा. पोटॅशिअम आयोडाईड) विकिरित केले जातात. चिकण मातीचे पेप्टीकरण आल्कने केल्या जाऊ शकते ज्यात, हायड्रॉक्सिल आयन प्रखर अभिकर्ता असतो.

सामान्यत: दोन घटकांच्या एकत्रित मिश्रणाने इमल्शन उत्पादित केले जातात जरी काही इमल्सिफाईंग अभिकर्ते हे उत्पादनांच्या स्थितीकरणासाठी वापरले जातात. हे इल्सिफायर साबण (मेदाम्लाची लांब साखळी), सर्फेक्टंट किंवा लियाफिलिक सोल जे विकिरित रूपात संरक्षित फिती तयार करते, असू शकते.

दुधात जे की मेदाचे पाण्यामधील इमल्शन आहे. इमल्सिफाईंग अभिकर्ता केसिन आहे, जे असे प्रथिन आहे, की ज्यामध्ये फॉस्फेट घटक आहे. हे केसिन दुधाच्या पूर्णपणे स्थिरीकरणासाठी उपयुक्त नसल्याने पृष्ठभागावर साईची निर्मिती होते. थेंब सांडले गेल्याने निर्माण झालेले विखुरलेले मेद पृष्ठभागावर तरंगतात.

नलिकेद्वारे निघणाऱ्या पाण्याचे (तुषारांचे) वायूरूपातील शून्यांकणांमुळे एरोसोल तयार होतो. त्या द्रवअंशावर विद्युत स्थितिक स्थापत्वाचा मारा केल्यास अपघटनास साहाय्य होते कारण इलेक्ट्रोस्टॅटिक प्रतिसारण नलिकेस आघात करून लहान थेंबात रूपांतर करते. ही कृती इमल्शनच्या उत्पादनात वापरली जाते कारण विद्युत स्थितिक रूप दुसऱ्या द्रव्यात चिरकांडीप्रमाणे टाकल्या जाते. श्लेश्मात्र शुद्धीकरण ज्या श्लेश्कणांने अनेकदा केले जाते. डोनन परिणामांत असा पडदा (उदा. सेल्यूलोज) निवडला जातो ज्यातून द्रावक व आयन्स झिरपू शकतात परंतु श्लेश्मात्रकण झिरपू शकत नाहीत. ही प्रक्रिया अतिशय संथ असून विद्युतसंचारामुळे व इलेमात्रावरील विद्युत भारत यांमुळे सर्वसाधारणपणे ती प्रभावी होते व ती विद्युत व्याश्लेषण अशी संबोधिली जाते.

Read the following passage and answer the questions from 21 to 25 :

Aerosols are dispersions of liquids in gases (like fog and many sprays) and of solids in gases (such as smoke) : the particles are often large enough to be seen with a microscope. Emulsions are dispersions of liquids in liquids (such as milk).

The preparation of aerosols can be as simple as sneezing (which produces an aerosol. Laboratory and commercial methods) make use of several techniques.

Chemical precipitation sometimes results in a colloid. A precipitate (e.g. silver iodide) already formed may be dispersed by the addition of a peptizing agent (e.g. potassium iodide). Clays may be peptized by alkalis, the OH- ion being the active agent.

Enlulsions are normally prepared by shaking the two components together, although some kind of emulsifying agent has to be used in order to stabilize the product. This emulsifier may be a soap (a long chain fatty acid), a surfactant (Section 23.11i, or a lyophilic sol that forms a protective film around the dispersed phase. In milk, which is an emulsion of fats in water, the emulsifying agent is casein, a protein containing phosphate groups. That casein is not completely successful in stabilizing milk is apparent from the formation of cream on the surface : the dispersed particles coalesce into oily droplets which float to the surface.

Aerosols are formed when a spray of liquid is torn apart by a jet of gas. The dispersal is aided if a charge is applied to the liquid, for then the electrostatic repulsions blast the jet apart into droplets. This procedure may also be used to produce emulsions, for the charged liquid phase may be squirted into another liquid.

Colloids are often purified by dialysis. As in the discussion of Donnan effect membrane (e.g. cellulosei is selected which is permeable to solvent and ions, but not to the colloidal particles. Dialysis is very slow, and is normally accelerated by applying an electric field and making use of the charge carried by many colloids; the technique is then called electrodialysis.

21. व्याश्लेषणाचा दर हा – च्या मदतीने वर्धित केला जाऊ शकतो.

(1) चुंबकीय क्षेत्र (2) विद्युत चुंबकीय क्षेत्र
(3) अणुकेंद्रीय क्षेत्र (4) वरील एकही नाही

Rate of dialysis can be enhanced with the help of

(1) Magnetic field (2) Electromagnetic field
(3) Nuclear field (4) None of the above

22. पायस (इमल्शन) प्राप्तीकरिता कोणत्या पदार्थाचे तयार करण्याचे समांतर पद्धती तत्व वापरले जाऊ शकते?

(1) सोल (2) जेल
(3) एरोसोल (4) इमल्सीफायरस्

Emulsions can also be prepared by using the principle similar to the preparation of

(1) Sols (2) Gels
(3) Aerosols (4) Emulsifiers

23. दुधाच्या पृष्ठभागावर प्राप्त होणारे दुग्धसारण हे

(1) प्रथिनांचे अपस्करण (2) चरबीचे अपस्करण
(3) दुग्ध प्रथिनांचे (केसिन) अपस्करण (4) कर्बोदकांचे अपस्करण

The cream obtained on the surface of milk is

(1) dispersed proteins (2) dispersed fats
(3) dispersed casein (4) dispersed carbohydrates

24. मुळे वायुरूपातील द्रवरूपाच्या अपस्करणातून एरोसोल तयार होतात.

(1) वायुरूपाचे तुषार द्रवासोबत शून्यांकित केल्याने
(2) द्रव आणि वायुरूपातील मिश्रणांचे तुषार अखंड पदार्थासोबत शून्यांकित केल्याने
(3) द्रव आणि घन यांचे वायुसमवेत असलेले मिश्रण शून्यांकित केल्याने
(4) वरीलपैकी कोणतेही नाही

Aerosols are dispersions of liquids in gases formed by

(1) Tearing apart a spray of gas with liquid
(2) Tearing apart a spray of mixture of gas and liquid with solid
(3) Tearing apart a spray of mixture of liquid and solid with gas
(4) None of the above

25. हा अभिकर्ता ओल्या मातीच्या आल्कधर्मी पेप्टीकरणाच्या प्रक्रियेत कार्यक्षम असतो.

(1) हायड्रोजन आमूलाग्र (2) हायड्रॉक्सिल आमूलाग्र
(3) हायड्रॉजन आयन (4) वरील एकही नाही

In the process of alkaline peptization of clays .....is the active agent.

(1) Hydrogen radicals (2) Hydroxyl radicals

(3) Hydrogen ions (4) None of the above

पुढील उतारा वाचून त्यावर आधारित 26 ते 30 प्रश्नांची उत्तरे द्या :

शास्त्राची सुरुवात

आंतरराष्ट्रीय राजकारणाचे शास्त्र बाल्यावस्थेत आहे. भूतकाळात, म्हणजे 1914 च्या सुमारास आंतरराष्ट्रीय संबंध त्यामध्ये व्यावसायिक दृष्ट्या गुंतलेल्या लोकांचा मामला होता. लोकशाही देशांमध्ये परंपरेने परराष्ट्र धोरण हे पक्षीय राजकारणाच्या व्याप्तीच्या पलीकडचे मानले गेले;आणि परराष्ट्र खात्यांच्या गूढ व्यवहारांवर बारीक नियंत्रण ठेवण्यास आपण सक्षम आहोत असे प्रातिनिधिक संस्थांना वाटत नव्हते. ब्रिटिश नाविक दलाने आपल्या संभाव्य शत्रुंच्या संदर्भात असलेले वर्चस्व जे त्या काळात आवश्यक मानले जावयाचे काही काळासाठी जरी गमावले, किंवा परंपरेने ब्रिटिशांचे हितसंबंध असलेल्या वा तसे मानले गेलेल्या प्रदेशात युद्ध सुरू झाले तर ब्रिटिश जनमत सहज प्रक्षोभित होत असे. सक्तीची लष्करभरती आणि वर्षानुवर्षे परकीय आक्रमणाची भीती यामुळे युरोपच्या खंडीय भागात लोकांमध्ये एक सर्वसाधारण, सततची आणि सहज अशी आंतरराष्ट्रीय प्रश्नांसंबंधीची जाणीव होती. परंतु या जाणिवेची अभिव्यक्ती मुख्यत: कामगार चळवळीच्या माध्यमातून होत असे, ज्यायोगे कामगार चळवळीने वेळोवेळी पोथीनिष्ठ असे युद्धविरोधी ठराव पारित केले. अध्यक्षांनी सिनेटच्या (वरिष्ठ सभागृह) सल्ल्याने आणि मान्यतेने करार पूर्ण करावेत अशी अद्वितीय तरतूद अमेरिकेच्या राज्यघटनेमध्ये होती. परंतु या अपवादात्मक तरतुदीला व्यापक महत्त्व प्राप्त करून देण्याच्या दृष्टीने अमेरिकेचे परराष्ट्रसंबंध अत्यंत तोकडे होते. राजनयाच्या रंगतदार पैलूंना मात्र बातमीचे मूल्य होते. परंतु विद्यापीठात काय किंवा बुद्धीवाद्यांच्या व्यापक वर्तुळांमध्ये काय, वर्तमान आंतरराष्ट्रीय घडामोडींचा सुसंबद्ध अभ्यास केला जात नव्हता. युद्ध हे अजूनही मुख्यत: सैनिकांचे काम मानले जात होते; आणि त्या ओघानेच आंतरराष्ट्रीय राजकारण हे राजनैतिक अधिकाऱ्यांचे काम मानले गेले. आंतरराष्ट्रीय घडामोडींचे संचालन व्यावसायिकांच्या हातून काढून घ्यावे किंवा ते काय करीत आहेत त्याकडे गंभीरपणे आणि पद्धतशीरपणे लक्ष द्यावे अशी सर्वसाधारण इच्छाही नव्हती.

Read the following passage and answer the questions from 26 to 30 :

The beginnings of a science

The science of international politics is in its infancy. Down to 1914, the conduct of international relations was the concern of persons professionally engaged in it. In democratic countries, foreign policy was traditionally regarded as outside the scope of party politics; and the representative organs did not feel themselves competent to exercise any close control over the mysterious operations of foreign office In Great Britain, public opinion was readily aroused if war occurred in any region traditionally regarded as a sphere of British interest, or if the British navy momentarily ceased to possess that margin of superiority over potential rivals which was then deemed essential. In continental Europe, conscription and the chronic fear of foreign invasion had created a more general and continuous popular awareness of international problems. But this awareness found expression mainly in the labour movement, which from time to time passed somewhat academic resolutions against war. The Constitution of the United States of America contained the unique provision that treaties were concluded by the President "by and with the advice and consent of the Senate". But the foreign relations of the United States seemed too parochial to lend any wider significance to this exception. The more picturesque aspects of diplomacy had a certain news value. But nowhere, whether in universities or in wider intellectual circles, was there organized study of current international affairs. War was still regarded mainly as the business of soldiers; and the corollary of this was that international politics, was the business of diplomats. There was no general desire to take the conduct of international affairs out of the hands of the professionals or even to pay serious and systematic attention to what they were doing.

26. आंतरराष्ट्रीय प्रश्नांसंबंधी कोण अधिक जागरूक होते?

(1) ब्रिटिश जनता

(2) अमेरिकेतील लोक

(3) जर्मनी, फ्रान्स यासारख्या एकमेकांशी खुष्कीच्या मार्गाने जोडले गेलेल्या देशातील जनता

(4) आशियाई जनता

Who were more aware about international problems ?

(1) The British people

(2) The Americans

(3) People from countries like Germany and France connected to each other by land routes

(4) Asians

27. उताऱ्यावरून आपण असा निष्कर्ष काढू शकतो की युरोपमधील कामगार वर्गाचे नेते ..... होते.

(1) महान शिक्षणतज्ज्ञ (2) आदर्शवादी

(3) युद्धाची उत्तम जाण असणाऱ्या गटाचे भाग होते (4) वास्तविक स्थितीवर पकड नसलेले

From the paragraph we can conclude that the leaders of the working class in Europe were

(1) Great academicians
(2) Idealist
(3) A part of a group having a good understanding of war
(4) Unable to grasp the reality

28. खालीलपैकी कोणते/ती विधान/ने बरोबर आहे/त?

अ. विसाव्या शतकाच्या पहिल्या पन्नास वर्षांमध्ये लोकशाही राष्ट्रांमध्ये आंतरराष्ट्रीय संबंधांचा सखोल अभ्यास झाला.
ब. युरोपीय देशांचे परराष्ट्र धोरण त्यांच्याकडील कामगार चळवळी ठरवीत होत्या.
क. अमेरिकेच्या राज्यघटनेने आंतरराष्ट्रीय संबंधांच्या अभ्यासाला प्रोत्साहन दिले.
ड. विद्यापीठे आणि बुद्धीवाद्यांच्या वर्तुळांचा परराष्ट्र धोरण ठरविण्यात नगण्य प्रभाव होता.

पर्यायी उत्तरे :

(1) फक्त अ बरोबर आहे (2) सर्व विधाने बरोबर आहेत
(3) फक्त ड बरोबर आहे (4) फक्त ब आणि क बरोबर आहेत

Which of the following statements is/are correct ?

a. Democratic countries studied international relations thoroughly in the first half of the 2oth century.
b. Labour movements decided the foreign policies of European nations.
c. US Constitution promoted the study of international relations.
d. Universities and intellectual circles had little impact on foreign policy formulation.

Answer options :

(1) Only a is correct (2) All statements are correct
(3) Only d is correct (4) Only b and c are correct

29. विसाव्या शतकाच्या पहिल्या दोन दशकांमध्ये परराष्ट्र धोरण हे ..... क्षेत्र होते.

(1) राजकीय पक्षांचे (2) विधिमंडळांचे
(3) सैनिकांचे (4) परराष्ट्र खात्यांचे

In the first two decades of the 2oth century, foreign policy was a realm of

(1) Political parties (2) Legislature
(3) Soldiers (4) Foreign offices

30. उतारा सुचवितो की

अ. युरोपमधील जनता सशस्त्र दलांमध्ये काम करण्यास अनुत्सुक आहे.
ब. युरोपीय देशांमध्ये परकीय आक्रमणे ही नित्याची बाब होती.
क. युरोपीय कामगार मुख्यत: परराष्ट्र धोरणाबद्दल बोलत होते.
ड. अमेरिकेकडे सुस्थापित असे परराष्ट्र खाते होते.

पर्यायी उत्तरे :

(1) फक्त अ आणि ब बरोबर आहेत (2) फक्त क आणि ड बरोबर आहेत
(3) सर्व विधाने बरोबर आहेत (4) फक्त ड बरोबर आहे

The paragraph suggests that

a. In general, Europeans were unwilling to work in the armed forces.
b. Foreign invasions were common in European countries.
c. European workers mainly talked about foreign policy.
d. USA had a well-developed foreign office,

Answer options :

(1) Only a and b are correct (2) Only c and d are correct
(3) All statements are correct (4) Only d is correct

पुढील उतारा वाचून त्यावर आधारित 31 ते 32 प्रश्नांची उत्तरे द्या :

जैविक इंधन हे असे इंधन आहे ज्यामध्ये अलीकडील भूगर्भीय काळामध्ये होणाऱ्या कार्बन स्थिरीकरणामुळे ऊर्जा निर्माण होते, उदाहरणार्थ. वनस्पती जैविक इंधन हे जीवंत जीवाणू निर्माण करतात. कार्बन स्थिरीकरणाचे उदाहरण म्हणून वनस्पती, शेवाळ व जीवंत जीवाणू यांची नावे घेता येतील. जैविक इंधन हे बोयामासच्या रूपांतरणामुळे तयार होते. (बायोमास म्हणजे अलीकडील काळातील जीवंत जीवाणू, वनस्पती व वनस्पतीजन्य

पदार्थ). बायोमास रूपांतरणाच्या तीन वेगवेगळ्या पद्धती आहेत, औष्णिक रूपांतरण, रासायनिक रूपांतरण आणि जीवरासायनिक रूपांतरण. बायोमास रूपांतरण पदार्थाच्या तिन्ही अवस्थांमध्ये शक्य आहे स्थायू, द्रव आणि वायू. तयार झालेले नवीन बायोमास जैविक इंधनासाठी वापरले जाऊ शकते. तेलाच्या वाढत्या किमतींमुळे व ऊर्जा सुरक्षेच्या कारणाने जैविक इंधनाचा वापर अधिक लोकप्रिय होऊ लागला. बायोइथेनॉल हे किण्वन ह्या प्रक्रियेद्वारे तयार होते व ते शर्करायुक्त पिष्टमय वनस्पतीतून प्राप्त झालेल्या कार्बोहायड्रेटसमधून मिळते, उदाहरणार्थ मका, ऊस, ज्वारी इत्यादी. अन्नधान्य नसलेल्या वनस्पती म्हणजेच काही वृक्ष गवताचे प्रकार, यांचा सेल्युलोजयुक्त बायोमास बायोइथेनॉल निर्मितीसाठी कच्चा माल म्हणून वापर होतो. शुद्ध स्वरूपातील इथेनॉल तसे वाहनांसाठी इंधन म्हणून वापरता येणे शक्य आहे. परंतु सद्य:परिस्थितीत ह्याचा गॅसोलीनमिश्रित म्हणून अधिक वापर केला जातो. त्यामुळे ऑक्टेन संख्या वाढते तसेच वाहनांच्या वायू ऊत्सर्जनात सुधारणा होते. बायोइथेनॉल अमेरिका व ब्राझील ह्या देशांमध्ये मोठ्या प्रमाणावर वापरले जाते. सध्या अवगत असलेल्या कार्यपद्धतीमध्ये वनस्पतीजन्य कच्च्या मालामधील लिग्नीन ह्या घटकाचा किण्वनप्रक्रियेने तयार केलेल्या जैविक इंधननिर्मितीमध्ये सहभाग होऊ शकत नाही. बायोडिझेल शुद्ध स्वरूपामध्ये वाहनांचे इंधन म्हणून वापरता येणे शक्य आहे परंतु त्याचा बहुतांशी डिझेलमिश्रित म्हणून वापर होतो. ह्यामुळे डिझेल वाहनांमधून ऊत्सर्जित होणाऱ्या सूक्ष्मकण, कार्बन मोनॉक्साईड व हाइड्रोकार्बनच्या प्रमाणात घट होते. बायोडिझेल तेल व चरबीयुक्त पदार्थांपासून ट्रान्सईस्टरीफिकेशन ह्या प्रक्रियेद्वारे तयार केले जाते आणि ते युरोपमध्ये सर्वसाधारणपणे वापरले जाणारे इंधन म्हणून प्रचलित आहे.

Read the following passage and answer the questions from 31 to 32 :

A biofuel is a fuel that contains energy from geologically recent carbon fixation, such as plants. These fuels are produced from living organisms. Examples of this carbon fixation occur in plants and microalgae. These fuels are made by a biomass conversion (biomass refers to recently living organisms, most often referring to plants or plant-derived materials). This biomass can be converted to convenient energy containing substances in three different ways: thermal conversion, chemical conversion, and biochemical conversion. This biomass conversion can result in fuel in solid, liquid, or gas form. This new biomass can be used for biofuels. Biofuels have increased in popularity because of rising oil prices and the need for energy security. Bioethanol is an alcohol made by fermentation, mostly from carbohydrates produced in sugar or starch crops such as com, sugarcane, or sweet sorghum. Cellulosic biomass, derived from non-food sources, such as trees and grasses, is also being developed as a feedstock for ethanol production. Ethanol can be used as a fuel for vehicles in its pure form, but it is usually used as a gasoline additive to increase octane and improve vehicle emissions. Bioethanol is widely used in the USA and in Brazil. Current plant design does not provide for converting the lignin portion of plant raw materials to fuel components by fermentation. Biodiesel can be used as a fuel for vehicles in its pure form, but it is usually used as a diesel additive to reduce levels of particulates, carbon monoxide, and hydrocarbons of diesel-powered vehicles. Biodiesel is produced from oils or fats using transesterification and is the most common biofuel in Europe.

31. **पुढील कोणते विधान योग्य आहे?**

अ. कार्बन स्थिरीकरण तुलनेने ताजी बाब आहे.

ब. प्रत्येक औष्णिक, रासायनिक व जैवरासायनिक रूपांतर स्थायू, द्रव व वायूरूपी इंधन तयार करते.

पर्यायी उत्तरे :

(1) फक्त अ (2) फक्त ब

(3) कोणतेही नाही (4) अ आणि ब दोन्ही

Which of the following statement(s) is/are correct ?

a. Carbon fixation is a comparatively recent phenomenon

b. Each of the thermal, chemical and biochemical conversions results in solid, liquid and gas form of fuel.

Answer options :

(1) Only a (2) Only b

(3) Neither a nor b (4) Both a and b

32. **पुढील कोणते विधान योग्य आहे?**

अ. पूर्वी जैविक इंधन तयार होत नव्हते.

ब. जैविक इंधन अजैविक बाबींपासून मिळू शकत नाही.

पर्यायी उत्तरे :

(1) फक्त अ (2) फक्त ब

(3) कोणतेही नाही (4) अ आणि ब दोन्ही

Which of the following statement(s) is/are correct ?

a. Biofuels were not produced before.

b. Biofuels are not obtained from non-living things.

Answer options :

(1) Only a (2) Only b
(3) Neither a nor b (4) Both a and b

पुढील उतारा वाचून त्यावर आधारित 33 ते 37 प्रश्नांची उत्तरे द्या :

समाजातील भूमिका – भूमिकांत, समूहा–समूहात वा सामाजिक संस्थांमध्ये सापेक्षत: स्थिर स्वरूपाचे परस्परसंबंध असतात. या स्थिर स्वरूपाच्या घटकांतील परस्परसंबंधांनी संरचना बनते. आता, या संबंधांना स्थिरत्व (Stability) कशामुळे येते? 'सामाजिक नियमनांमुळे' (Social Norms) असेच याचे उत्तर द्यावे लागेल. सामाजिक नियमने हा समाज–संरचनेचा एक महत्त्वाचा घटक ठरतो तो यासाठीच.

सामाजिक नियमने म्हणजे समाजातील विविध भूमिका वठविणाऱ्या व्यक्तींनी परस्परांशी कसे वागावे याविषयीचे नियम होत. म्हणजेच ते वर्तनविषयक नियम असतात. समाजातील सामाजिक स्थाने व्यक्ती भूषवितात व स्थानाला दर्जा व भूमिका हे दोन पैलू असतात. ह्या सामाजिक स्थानांचा आशय (Content) सामाजिक नियमने हाच असतो. उदा. पित्याची भूमिका म्हणजे पित्याने आपल्या मुलाशी कसे वागावे याविषयीच्या अपेक्षा होत. कोणत्याही समूहातील विविध भूमिका परस्परसंबंधित असतात व सामाजिक नियमने म्हणजे या परस्परसंबंधांचे नियम असतात. पति–पत्नी, बहीण–भाऊ, वडील–मुलगा यांनी परस्परांशी कसे वागावे याबद्दल सामाजिक नियमने ही मार्गदर्शक तत्त्वे किंवा वर्तनविषयक आदर्श असतात.

सर्वच मानवी समाजात सामाजिक नियमने असतात आणि त्यांना संपूर्ण समाजाचा पाठिंबा असतो. वर्तन दिसते तसे हे वर्तनविषयक नियम दिसत नाहीत, म्हणजेच नियमने अमूर्त असतात,. व्यक्तीच्या वर्तनावर मर्यादा घालणारा आणि मनात बाळगलेला, अमूर्त आदर्श म्हणजे नियमन होय अशी नियमनाची व्याख्या जॉन्सन यांनी केली आहे. नियमने वर्तनाचे नियंत्रण करतात. नियमने निश्चयात्मक व निषेधात्मक अशा दोन्ही स्वरूपाची असतात. व्यक्तीने कसे वागावे हे सांगणारी नियमने म्हणजे निश्चयात्मक नियमने. उदा. विद्यार्थ्यांनी शिक्षकांच्या आज्ञा पाळाव्यात. तर निषेधात्मक नियमने व्यक्तीचे वर्तन कसे नसावे, तिने कसे वागू नये हे सांगतात. उदा. चोरी करू नये, शिक्षकांशी उद्धटपणे वागू नये इ. सामाजिक नियमने स्थळ, काल, परिस्थिती आणि सामाजिक स्थानसापेक्ष असतात. परिस्थितीनुरूप, भूमिकेनुरूप, तसेच कालावघात/काळाप्रमाणे ती बदलतात. पण नियमने अचानकपणे बदलत नाहीत. ती सापेक्षत: स्थिर असतात. सर्व समाजातील नियमने एकसारखीच असत नाहीत. प्रत्येक समाजातील नियमनांचे स्वरूप भिन्न–भिन्न असते. समाजीकरण प्रक्रियेत व्यक्तीकडून नियमनांचे आंतरीकरण होते. नियमनांचे विविध प्रकार आहेत. लोकरीति (Folkways), लोकनीति (Mores) व कायदे (Laws) या स्थूल गटात नियमनांचे वर्गीकरण समाजशास्त्रज्ञ करतात. समाजातील व्यक्ती व समूहांच्या वर्तनाचे नियमन करून समाजात व्यवस्था निर्माण करणे व समाजाला स्थैर्य प्राप्त करून देणे ही महत्त्वाची भूमिका सामाजिक नियमने पार पाडतात.

33. **सामाजिक नियमनांना कसे संबोधता येईल?**
अ. एखाद्या माणसाचे दुसऱ्याशी असलेले नातेसंबंध
ब. परस्परांनी परस्परांशी कसे वागू नये याचे नियम
क. परस्परांशी कसे वागावे या संदर्भातील मार्गदर्शक तत्त्वे
ड. सामाजिक वर्तनविषयक आदर्श

पर्यायी उत्तरे :
(1) ब, क व ड विधाने योग्य (2) अ, ब, क, ड विधाने योग्य
(3) क आणि ड विधाने योग्य (4) फक्त क विधान योग्य

34. **सामाजिक नियमने कशाचे नियंत्रण करतात?**
अ. मानवी परस्पर संबंधांचे
ब. मानवी स्वभावाचे
क. व्यक्तिच्या वर्तनाचे
ड. भिन्न भिन्न समाजगटाचे

पर्यायी उत्तरे :
(1) फक्त अ विधान बरोबर आहे. (2) ब आणि क ही विधाने बरोबर आहेत.
(3) अ आणि ब ही विधाने बरोबर आहेत. (4) अ आणि क ही विधाने बरोबर आहेत.

35. **सामाजिक नियमने सामाजिक स्थानसापेक्ष असतात कारण**
अ. ती व्यक्तीनुसार बदलतात.
ब. प्रत्येक समाजातील नियमनांचे स्वरूप भिन्न भिन्न असते.
क. ती स्थळाप्रमाणे बदलतात.
ड. ती सापेक्षत: नेहमी स्थिर असतात.

पर्यायी उत्तरे :
(1) फक्त ब (2) अ व ब
(3) ब, क, ड (4) अ, ब, क, व ड

36. **सामाजिक नियमने कोणती महत्त्वाची भूमिका पार पाडतात?**
अ. समाजात स्थिरता
ब. सामाजिक संस्थांमध्ये स्थिर संबंध
क. समाजाला स्थैर्य
ड. समाजात सुव्यवस्था

पर्यायी उत्तरे :
(1) फक्त क (2) क आणि ड
(3) ब, क, आणि ड (4) अ, ब, क, आणि ड

37. सामाजिक नियमनात कशाचा समावेश होतो?

अ. सामाजिक संस्था परस्परसंबंध नियम
ब. लोकरीती
क. समाज व्यवस्था
ड. सामाजिक कायदे
इ. सामाजिक घाटणी
ई. समाज सामंजस्य
उ. लोकनीती
ऊ. अमूर्त आदर्श

पर्यायी उत्तरे :

(1) ब, ड आणि उ
(2) अ आणि इ
(3) क आणि ऊ
(4) वरील सर्व पर्याय

Read the following passage and answer the questions from 38 to 43 :

Hyderabad sits nestled amongst one of the oldest rock systems of the world. These granite rocks are 2500 million years old. Rain, sun and wind have for aeons, through their collective and continuous physical and chemical actions, worked them into weird shapes. Some appear perched upon each other so precariously that you feel some giant-children playing at house making must have kept them there. From times immemorial they have stayed like that without tumbling down. They will remain like that long after we are gone.

Golconda Fort was once a mere hillock, a hump of a giant camel, a mass of scattered misshapen granite. It was sheer wilderness. There cow and goatherds used to graze cattle and sheep belonging to the nearby villages. It was so popular with graziers that it took the name of Hillock of the graziers' - *Golla Konda* in Telugu, the local language. Golla Konda later on became 'Golconda'. Hyderabad is the daughter of Golconda Fort which stands in ruins now, eight kilometres away from the centre of the city. The fort was built about a thousand years ago, during the Kakatiya rule (AD 1000 - 1321) which had its capital at Warangal — a city about 150 kilometres to the north of Hyderabad.

Rudramba Devi, queen of the Kakatiya dynasty, ruled for 34 years from AD 1262 to 1296. She withstood the combined attacks of the Pandyas, the Yadavas and the Hoysalas with the help of her grandson, Prataparudradeva who succeeded her (AD 1296 - 1323).

He too was an illustrious ruler but was subjected to repeated attacks by the Sultans of Delhi: there were five during the two decades after AD 1303. Finally, he was defeated by Ulugh Khan, imprisoned and taken prisoner to Delhi. On the way he committed suicide. Ulugh Khan later became the Sultan of Hindustan, and is known as Mohammad Tughlaq. Since his empire had extended to the south, Delhi was no longer the centre of political gravity. He, therefore, ordered that the capital of India be shifted from Delhi to Daulatabad. For two decades this city remained the capital of India.

38. Which of the following statements is *false*

(1) The granite rocks have been in existence for aeons.
(2) The forces of nature have worked the rocks into strange shapes.
(3) Giant children must have stacked the rocks precariously upon each other.
(4) Though the rocks are delicately balanced on each other, they are not likely to tumble down soon.

39. What is the meaning of the word 'aeon' used in the passage ?

(1) Hundreds of years
(2) Thousands of years
(3) A million years
(4) An eternity

40. About Hyderabad, the passage states that:

a. It was built about a thousand years ago.
b. It was built during the Kakatiya rule.
c. It came into existence after Golconda was built.
d. It is to the south of Warangal.

Answer options :

(1) Only a and b are correct
(2) Only c and d are correct
(3) Only a, b and c are correct
(4) Only b, c and d are correct

41. From the passage, it is clear that:

a. Rudramba Devi had at least one son.
b. Rudramba Devi was a widow.
c. Rudramba Devi had at least one child.

Answer options :

(1) Only a is correct
(2) Only c is correct
(3) Only a and b are correct
(4) Only b and c are correct

42. What is the word used in the passage that means 'strange and ugly' ?

(1) aeons (2) weird
(3) precarious (4) misshapen

43. About Rudramba Devi, we learn that:

a. She belonged to the Kakatiya dynasty.
b. The Pandyas and the Yadavas attacked her one after another.
c. Her grandson helped the Hoysalas.
d. Prataparudra defeated her and became king.

Answer options :

(1) Only a (2) Only a and b
(3) Only a, b and c (4) All four

Read the following passage and answer the questions from 44 to 50 :

Love is a great force in private life; it is indeed the greatest of all things: but love in public affairs does not work. It has been tried again and again, and it has always failed. The idea that nations should love one another, or that business concerns or marketing boards should love one another, or that a man in Portugal should love a man in Peru of whom he has never heard — it is absurd, unreal, dangerous. It leads us into perilous and vague sentimentalism. "Love is what is needed," we chant, and then sit back and the world goes on as before. The fact is we can love only what we know personally. And we cannot know much. In public affairs, in the building of civilization, something much less dramatic and emotional is needed, namely, tolerance. Tolerance is a very dull virtue. It is boring. It is negative. It is merely putting up with people, being able to stand things. Yet it is the quality which will be most needed after the war. This is the sound state of mind which we are looking for. This is the only force which will enable different races and classes and interests to settle down together to the work of reconstruction.

The world is very full of people — appallingly full: it has never been so full before, and they are all tumbling over each other. Most of these people one doesn't know, and some of them one doesn't like: doesn't like the colour of their skins, say, or the shapes of their noses, or the way they talk, or their smell, or their clothes, and so on. Well, what is one to do ? There are two solutions. One of them is the Nazi solution. If you don't like people, kill them, banish them, segregate them and then strut up and down proclaiming that you are the salt of the earth. The other way is much less thrilling, but it is on the whole the way of the democracies, and I prefer it. If you don't like people, put up with them as well as you can. Don't try to love them: you can't, you'll only strain yourself. But try to tolerate them. On the basis of that tolerance a civilized future may be built. Certainly I can see no other foundation for a post-war world.

44. The writer holds that love cannot form the basis of relationship among

a. Family members b. Strangers
c. Neighbours d. Business competitors

Answer options :

(1) Only a and b (2) Only c and d
(3) Only b, c and d (4) Only b and d

45. The writer calls the idea of love among nations, business houses and strangers "absurd, unreal and dangerous" because_____.

a. the expectation is unnatural b. it leads to just feeling nice and nothing more
c. it may create groupings d. it may lead to inactivity

Answer options :

(1) Only a, b and c (2) Only b, c and d
(3) Only a, b and d (4) All four

46. In comparison with love, the writer considers the virtue of tolerance as

a. low in emotion b. dangerous
c. unpopular d. negative

Answer options :

(1) Only d (2) Only 1 and 4
(3) a, b, c (4) a, b, c, d

47. The writer suggests that if we don't like some people, we should _____ them.

(1) kill (2) banish
(3) avoid (4) bear

48. The theme of the passage is_____.

(1) Love is not a remedy for the post-war world.

(2) Allowing space to others is the only remedy for the post-war world.
(3) We must first try to love; and if it doesn't work, we must tolerate.
(4) Tolerance is an unattractive virtue.

49. Which one of the following two statements is *incorrect* ?

a. In the post-war period if you like people — know them, love them.
b. In the post-war period you should either love people or tolerate them.

Answer options :

(1) Only a (2) Only b
(3) Neither a nor b (4) Both a and b

50. What is the meaning of the word "appallingly" as used in the passage ?

(1) unpleasantly (2) abundantly
(3) appealingly (4) necessarily

51. **अ. सात सदस्य असलेल्या कुटुंबातील प्रत्येक सदस्याचा व्यवसाय वेगवेगळा असून ते T.C, C.A, E.E, S.M, P.M, E.O, R.O. आहेत आणि ते नागपूर, अकोला, अमरावती, सोलापूर, कोल्हापूर, पुणे आणि मुंबई यापैकी एका, परंतु वेगवेगळ्या ठिकाणी राहतात. कुटुंबात दोन विवाहित जोडपे आहेत.**

ब. राम, जो E.O आहे, आपल्या पत्नीला रीमाला भेटावयास दर आठवड्याला पुणे येथे जातो. स्नेहा ची बहीण रीमा, R.O च्या पदावर नागपूरला कार्यरत आहे.

क. शीलाचा पती, अकोला येथे E.O च्या पदावर आहे. दामू, जो राम चा भाऊ आहे, त्याचा विवाह R.O सोबत झालेला आहे.

ड. स्नेहाचा जीजाजी E.E असून तो अमरावती येथे कार्यरत आहे. पंकज, जो S.M आहे, मुंबई येथे कार्यरत आहे. दामू चा भाऊ मदन, सोलापूरला C.A. आहे, जो पंकजचा पुत्र आहे. रामची पत्नी P.M नाही. तर T.C. चे S.M. शी नाते काय?

पर्यायी उत्तरे :

(1) वहिनी (2) सून
(3) मेहूणा (4) जावई

a. In a family of seven members, the profession of each member is different and they are T.C., C.A., E.E., S.M., P.M., E.O., R.O. They live in different cities namely Nagpur, Akola, Amravati, Sholapur, Kolhapur, Pune and Mumbai but separately. Two married couples are in the family.

b. Rama, who is E.O., goes to Pune, every week to visit his wife Rima, the sister of Sneha, is R.O. at Nagpur.

c. Husband of Sheela is E.O. at Akola. Damu, the brother of Rama, has married a R.O.

d. Brother-in-law of Sneha is E.E. and is working at Amravati. Pankaj, who is S.M. is working at Mumbai. Damu's brother, Madan is C.A. at Solapur, who is the son of Pankaj. Wife of Rama is not P.M.

Then, what is the relation of T.C. with S.M. ?

(1) Sister-in-law (2) Daughter-in-law
(3) Brother-in-law (4) Son-in-law

52. **पुढील माहिती आणि त्यावर आधारित कृतिक्रम दिले आहेत. उचित कृतिक्रम दर्शवणारा पर्याय निवडा.**

माहिती : कृतिहीनतेमुळे गुंतागुंतीच्या चयापचय बदलांचा ओघ निर्माण होतो. न वापरलेल्या स्नायूंचा अपक्षय होतो, ते सहनशील रहात नाहीत त्यांची चरबीचे ज्वलन घडवण्याची क्षमता संपून ते आखडायला लागतात आणि मोठ्याप्रमाणात ग्लुकोजवर अवलंबून राहू लागतात. कृतिहीन स्नयूच्या पेशींतील मायटोकॉंड्रिया म्हणजे चरबीचे ज्वलन करणाऱ्या ऊर्जा थैल्या नाहीशा होऊ लागतात. हे स्नायू ते जे काही जरासे काम करतात त्यासाठी ते कार्बोहायड्रेटसवर अवलंबून राहू लागतात, परिणामी न जळलेले लिपिड जमा होऊ लागतात व रक्त खूप चरबीयुक्त होते.

कृतिक्रम :

अ. लोकांनी जास्त प्रमाणात कार्बोहायड्रेट्स असणारे अन्न खाणे थांबवायला हवे.
ब. लोकांनी रक्तातील चरबीचा साठा कमी व्हावा, यासाठी चरबीयुक्त अन्नघटक खाणे टाळायला हवे.
क. लोकांनी सुदृढ रहाण्यासाठी शरीराच्या सर्व स्नायूंना समाविष्ट करणाऱ्या कृती केल्या पाहिजेत.

पर्यायी उत्तरे :

(1) सर्व तीन कृतिक्रम योग्य आहेत (2) अ आणि ब हे कृतिक्रम योग्य आहेत
(3) फक्त अ हा कृतिक्रम योग्य आहे (4) फक्त क हा कृतिक्रम योग्य आहे

Read the information and course of action based on it. Choose the option(s1 that indicate(s1 appropriate course(s) of action.

Information : Inactivity produces a complex cascade of metabolic changes. Unused muscles atrophy, and shift from

endurance type muscle fibers, which can burn fat to fast-twitch fibers that rely more strongly on glucose. Inactive muscles lose mitochondria, power packs of the cell, which burn fat. With muscles relying more on carbohydrates for what little work they are doing, unburned lipids accumulate and blood becomes very fatty.

Courses of action :

a. People should stop eating food that contains large amount of carbohydrates.

b. People should avoid food that contains fats for reducing accumulation of fats in blood.

c. People should keep on doing activities that involve all muscles of the body for remaining healthy.

Options :

(1) All three courses of action (2) Only a and b follow

(3) Only a follows (4) Only c follows

53.

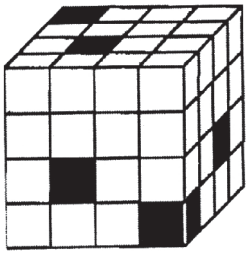

अभ्यासल्या जाणाऱ्या एका कीटक प्रजातीला आवश्यक असणाऱ्या पोषकाच्या लहान घनाकारांना चिकटवून सोबतचा मोठा घनाकार तयार करण्यात आला आहे. मोठ्या घनाकारावरील गडद जागा कीटकांनी खाल्लेले लहान घन दर्शवतात. दोन उपप्रजातींचे चार कीटक या घनाकारासह पिंजऱ्यात ठेवले. एका कीटकाने मोठ्या घनाकाराच्या कोपऱ्याचा घन खाण्यास सुरुवात करून त्याच्या कर्णरेषेतील सर्व घन फस्त केले. उरलेल्या एका उपप्रजातीच्या तीन कीटकांपैकी प्रत्येकाने मोठ्या घनाकाराच्या वेगवेगळ्या पृष्ठांवरील एकेक घन खायला सुरुवात केली. प्रत्येकाने संबंधित घनांच्या थरातील घनांची ओळ फस्त केली.

आता या ठिकाणी उरलेले लहान घन निर्देशित करणारी संख्या दाखवणारा पर्याय निवडा.

पर्यायी उत्तरे :

(1) 49 (2) 50

(3) 51 (4) 52

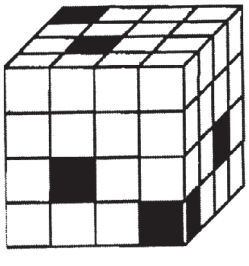

Accompanying large cube is constructed by sticking small cubes of some nutrition required by a species of insects under study. Dark places on the large cube indicate small cubes eaten by insects. Four insects of two subspecies were placed in the cage along with the cube. One insect attacked the one corner of the large cube and ate all cubes diagonally. Remaining three insects of one subspecies attacked one cube each on different surfaces of the large cube. Each one of these ate a line of cubes in respective layer of cubes.

Choose the option that indicates remaining number of cubes.

(1) 49 (2) 50

(3) 51 (4) 52

54. **P, Q, R, S, T, U आणि V या सात व्यक्ती प्रकल्पावर काम करत आहेत. माहिती जमा करण्यासाठी त्यांनी 1, 2 आणि 3 या उपगटात विभागून जाण्याचा निर्णय घेतला. त्यांनी ठरवले की, प्रत्येक उपगटात किमान दोन व्यक्ती असतील आणि प्रत्येक उपगटात एक तरी स्त्री असेल. R ही स्त्री आहे आणि तिला P आणि T यांच्याऐवजी इतर व्यक्तींबरोबर काम करायचे आहे. S आणि U हे दोघे पुरुष असून त्यांना फक्त Q बरोबर काम करायची संधी हवी आहे. P ला अपरिचित व्यक्तीबरोबर काम करण्याची संधी हवी असल्याने गट 1 मध्ये रहायचे आहे. V ही व्यक्ती 3 मध्ये आहे आणि T हा R चा भाऊ आहे..**

प्रकल्पाच्या कामात सहभागी झालेल्या स्त्रियांची संख्या निर्देशित करणारा पर्याय निवडा.

पर्यायी उत्तरे :

(1) 3 (2) 4
(3) 3 किंवा 4 पैकी एक (4) माहिती दिशाभूल करणारी

Seven persons P, Q, R, S, T, U and V are working on a project. They decided to get divided in groups 1, 2 and 3 for collection of data. They have decided that there should be at least two persons in each sub-group and at least one woman in each sub-group. R is a woman and she wanted to be with persons other than P and T. S and U, both men, wanted to have a chance to work only with Q. P wants to be in group 1 to have a chance to work with an unfamiliar person. V is in group three and T is the brother of R.

Choose the option that represents the number of women involved in the project work.

(1) 3 (2) 4
(3) Either 3 or 4 (4) information is misleading

55. **''M चे R शी नाते काय?'' या प्रश्नाचे उत्तर देण्यासाठी ''अ'' आणि ''ब'' या माहितीचे पुरेसे असण्याचे योग्य वर्णन करणारा पर्याय निवडा.**

अ. A च्या F या भावाने, जो त्याच्या आईवडिलांचा एकुलता मुलगा आहे, W शी लग्न केले आहे, जी M ची बहीण आहे.

ब. W आणि F यांची R ही एकुलती मुलगी आहे.

पर्यायी उत्तरे :

(1) ''अ'' एवढीच माहिती पुरेशी
(2) ''अ'' आणि ''ब'' दोन्हीतील माहिती पुरेशी
(3) ''अ'' किंवा ''ब'' यापैकी कोणतीही एक माहिती पुरेशी
(4) ''अ'' किंवा ''ब'' यापैकी कोणतीही एक माहिती पुरेशी नाही

Choose the option that describes correctly sufficiency of information "a" and "b" for answering the question, 'How is M related to R ?

a. A's brother, F, who is the only son of his parents, is married to W, who is M's sister.

b. W and F have a only daughter R.

Answer options :

(1) "a" alone is sufficient (2) Both "a" and "b" are sufficient
(3) Either "a" or "b" is sufficient (4) Neither "a" nor "b" is sufficient

56. **एक चिन्ह व्यवस्थापन यंत्रणा दिलेल्या चिन्हांच्या आदानाचे प्रत्येक टप्प्याला विशिष्ट नियमांनुसार पुनर्व्यवस्थापन करते. पुढे आदान व त्याचे प्रत्येक टप्प्याला – होणारे व्यवस्थापन यांचा नमुना दिला आहे :**

आदान → N, T, Y, A, P, F
टप्पा 1 → Y, T, F, A, P, N
टप्पा 2 → Y, P, F, T, A, N
टप्पा 3 → P, F, A, T, Y, N
टप्पा 4 → P, T, N, F, Y, A
टप्पा 5 → P, N, T, A, Y, F → **अंतिम व्यवस्थापन**

जर एका आदानाचे पहिल्या टप्प्याचे व्यवस्थापन O, D, K, W, G, X **असेल दिलेल्या पर्यायातून ज्या टप्प्याला** G, X, D, W, O, K **अशी व्यवस्था प्रदर्शित करणारा टप्पा निवडा.**

पर्यायी उत्तरे :

(1) 2 रा (2) 3 रा
(3) 4 था (4) 5 वा

A symbol arrangement mechanism rearranges the input of symbols in each step by specific rules; the example of which is given below :

Input → N, T, Y, A, P, F
Step 1 → Y, T, F, A, P, N
Step 2 → Y, P, F, T, A, N
Step 3 → P, F, A, T, Y. N
Step 4 → P, T, N, F, Y, A
Step 5 → P, N, T, A, Y, F → last arrangement

If the arrangement at the first step of some input is 0, D, K, W, G, X, then choose the step from the options that will display the arrangement G, X, D, W, 0, K.

Answer options :

(1) 2nd (2) 3rd

(3) 4th (4) 5th

57. दिनूचे घर ते शाळा या दरम्यान 23 बस उपलब्ध आहेत. जर घरापासून शाळेपर्यंत वेगवेगळ्या बसने जाऊन परतायचे असेल तर दिनूला किती पद्धतींनी ये–जा करणे शक्य आहे?

(1) 529 (2) 506

(3) 463 (4) 484

There are 23 buses available between Dinu's house and his school. How many ways are possible for Dinu to go from his house to school and return using different buses ?

(1) 529 (2) 506

(3) 463 (4) 484

58.

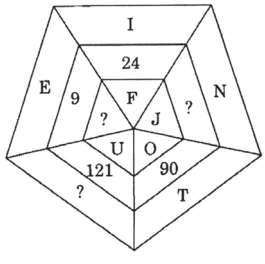

त्रिकोण ते सर्वात बाहेरचा समलंब चौकोन यातील प्रश्नचिन्हांऐवजी ठेवण्यासाठी संख्या व वर्णाक्षरांचा उचित संच निवडा.

(1) D, 50, A (2) B, 49, A

(3) C, 50, A (4) C, 51, B

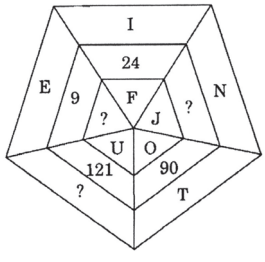

Choose the appropriate set of numbers and alphabets that would replace the question marks logically from triangle to outermost trapezoid.

(1) D, 50, A (2) B, 49, A

(3) C, 50, A (4) C, 51, B

59.

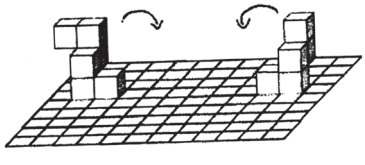

बाणांनी दाखवल्यानुसार घनांपासून बनलेल्या दोन्ही वस्तू उलटवून पुनर्स्थापित केल्या. अंतिम मांडणीसमान असणारा पर्याय निवडा.

(1) 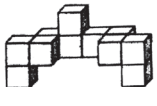 (2) 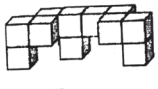

(3) 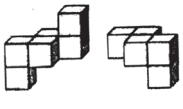 (4) 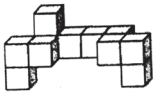

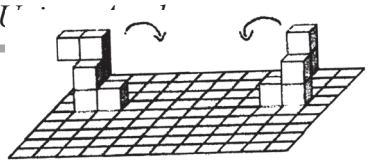

Both block objects are turned and repositioned as shown by arrows. Choose the alternative that is like the final arrangement.

(1) 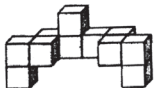

(2) 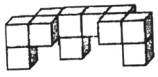

(3) 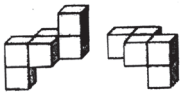

(4) 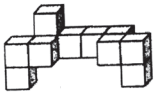

60. एका शब्दसंयोजन यंत्राला विशिष्ट सामग्री दिल्यानंतर ते यंत्र, ती सामग्री विशिष्ट नियमानुसार पुन: संयोजित करते. खाली, दिलेली सामग्री आणि पुन:संयोजनाच्या पायऱ्या यांचा नमुना दिलेला आहे.

दिलेली सामग्री → Ja Ma Da Ch Ha Bo Ka

पायरी I → Da Ja Ma Ha Bo Ka Ch

पायरी II → Ha Da Ja Ma Ka Ch Bo

पायरी III → Ja Ha Da Ka Ch Bo Ma आणि या प्रमाणे.

जर दिलेल्या सामग्रीची 'पायरी II', 'ga re bu la hi hai' असेल, तर वरील पायऱ्यांमधील 'पायरी VII' काय असेल?

पर्यायी उत्तरे :

(1) ra ga hai hi re la bu
(2) hai ra ga bu hi re la
(3) hi ra hai ga la bu re
(4) ra hai ga hi re la bu

A word arrangement machine when given a particular input, rearranges it, following a particular rule. The following is the illustration of the input and the steps of arrangement.

Input → Ja Ma Da Ch Ha Bo Ka

Step I → Da Ja Ma Ha Bo Ka Ch

Step II → Ha Da Ja Ma Ka Ch Bo

Step III → Ja Ha Da Ka Ch Bo Ma andso on.

If 'Step II' of an input is 'ga re bu la ra hi ha?, what would be the 'Step VII', as per the rule followed in the above steps ?

Answer options :

(1) ra ga hai hi re la bu
(2) hai ra ga bu hi re la
(3) hi ra hai ga la bu re
(4) ra hai ga hi re la bu

61. खाली चार विधाने आणि चार निष्कर्ष ख, खख, खखख आणि खत, दिलेले आहेत. दिलेल्या विधानांना सत्य मानून, दिलेल्या निष्कर्षांपैकी कोणता/कोणते निष्कर्ष दिलेल्या विधानांचे तर्कसंगत अनुसरण करतो/करतात, त्याबाबतचा योग्य पर्याय विधाने :

अ. सर्व कागद पुस्तके आहेत.
ब. काही पुस्तके पेन आहेत.
क. सर्व पेन पेन्सिली आहेत.
ड. सर्व पेन्सिली खोड रबर आहेत.

निष्कर्ष :

I. काही खोड रबर कागद आहेत.
II. काही कागद पेन्सिली आहेत.
III. सर्व खोड रबर पेन आहेत.
IV. काही पेन कागद आहेत.

पर्यायी उत्तरे :

(1) फक्त II अनुसरण करतो.
(2) फक्त I आणि IV अनुसरण करतो.
(3) फक्त II आणि III अनुसरण करतो.
(4) I, II, III आणि IV सर्वच अनुकरण करीत नाहीत.

Four statements and four conclusions I, II, III and N are given. Considering the statements to be correct, select the correct alternative about the conclusion(s), which is (are) logical deduction(s) of the given statements :

Statements :

a. All papers are books.
b. Some books are pens.
c. All pens are pencils.
d. All pencils are erasers.

Conclusions :

I. Some erasers are papers.
II. Some papers are pencils.
III. All erasers are pens.
IV. Some pens are papers.

Answer options :

(1) Only II is deduced.
(2) Only I and IV are deduced.
(3) Only II and III are deduced.
(4) I, II, III and IV all are not deduced.

62.

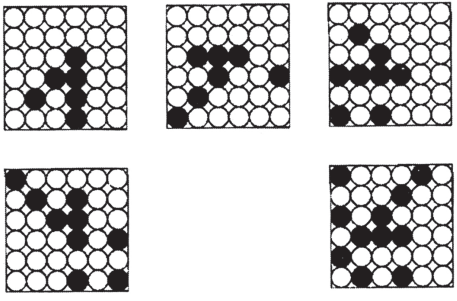

जाळीची दिलेली मालिका पूर्ण करण्यासाठी उचित प्रतिमा निवडा.

(1) 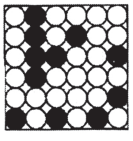

(2) 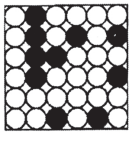

(3) 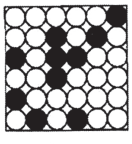

(4) 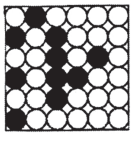

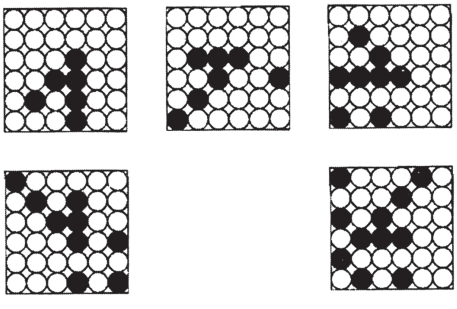

Select the apropriate image for completing the given series of grids.

(1) 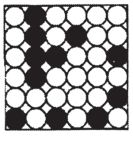

(2) 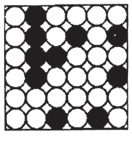

(3) 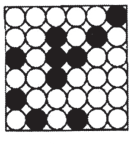

(4) 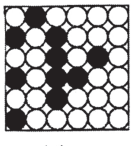

63. विसंगत घटक निवडा.

(1) 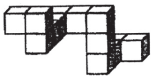

(2) 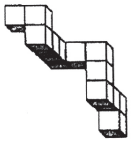

(3) 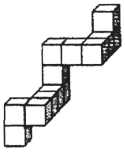

(4) 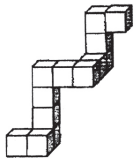

Choose the odd object.

(1) 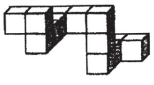

(2) 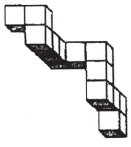

(3) 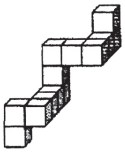

(4) 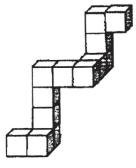

64. **पहिल्या स्तंभातील शब्द, दुसऱ्या स्तंभातल्याप्रमाणे गुप्तरितीत लिहिलेले आहेत. स्तंभ** I **आणि** II **मधील शब्द आणि अक्षरे यांचा क्रम तोच असेल, असे नाही. सांकेतिक भाषा ओळखून** 'REACT' **या शब्दाचा यथाक्रम संकेत दिलेल्या पर्यायांमधून शोधा :**

स्तंभ I	स्तंभ II
TAPE	moij
COUP	lhhpok
TIE	nls
ROTATE	nhpk
SAY	nkpl
TREAT	msr
YEAR	khlph
SIP	hrp
TYRE	pmlh

पर्यायी उत्तरे :

(1) klpih (2) kplih

(3) kplhj (4) kpilh

The words in the first colum are written in a secret manner in the second colum. The sequence of words and letters in columns I and I1 may not be the same. Decode the language and find the sequential code of 'REACT' from the given options :

Column I	Column II
TAPE	moij
COUP	lhhpok
TIE	nls
ROTATE	nhpk
SAY	nkpl
TREAT	msr
YEAR	khlph
SIP	hrp
TYRE	pmlh

Answer options :

(1) klpih (2) kplih

(3) kplhj (4) kpilh

65.

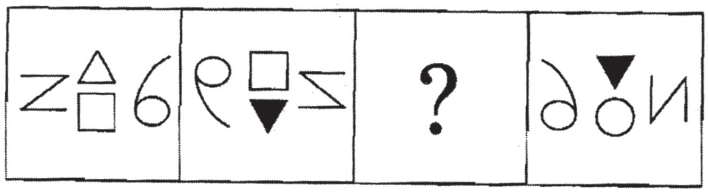

प्रश्नचिन्हाऐवजी ठेवण्यासाठी योग्य प्रतिमा पर्यायांतून निवडा.

(1) 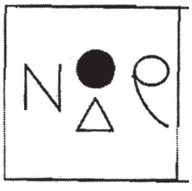

(2) 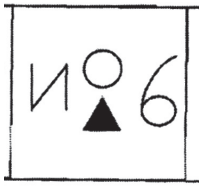

(3) 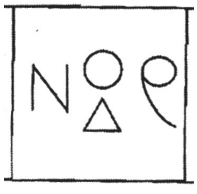

(4) 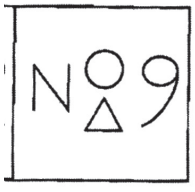

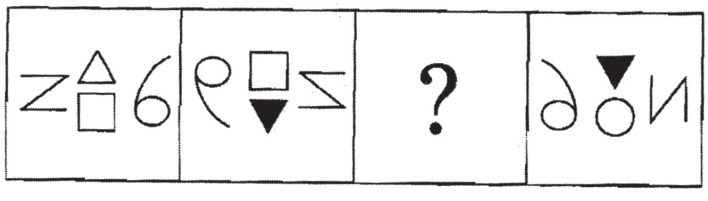

Select a suitable image from the options that would replace the question mark.

(1) 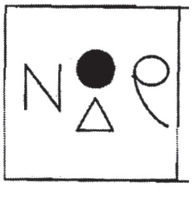

(2) 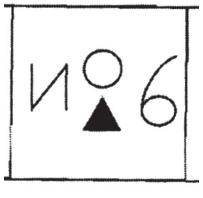

(3) 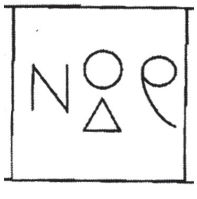

(4) 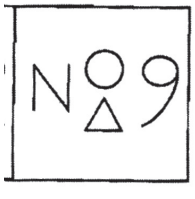

66. पुढे दिलेल्या वर्णाक्षराधारित मालिकेत, वरच्या ओळीत असलेली जोडी खालच्या ओळीत हवी आणि याच्या उलटही व्हायला हवे. वर–खाली होण्याची गरज असलेली जोडी निवडा.

CY, EV, LS, RJ, WM, DJ

HA, LD, OG, QP, VM, ZP

पर्यायी उत्तरे :

(1) LS, OG (2) RJ, QP

(3) WM, DJ (4) VM, ZP

In the following alphabetical sequences below, one pair that appears in the top sequence should appear in the bottom sequence and vice versa. Choose the alternative pair that should be changed around.

CY, EV, LS, RJ, WM, DJ

HA, LD, OG, QP, VM, ZP

(1) LS, OG (2) RJ, QP

(3) WM, DJ (4) VM, ZP

67. पाच मैत्रिणी एकमेकींशी स्टँपच्या खजिन्याविषयी बोलत होत्या. अनू दीपाला म्हणाली, 'जर तू मला आठ स्टँप दिलेस तर तुझ्याकडे लाली इतके स्टँप होतील. जर मी माझ्याकडचे सोळा स्टँप तुला दिले तर तुझ्याकडचे स्टँप शमाइतके होतील.' अनू आणि दीपाकडे मिळून. शमा आणि लालीकडे मिळून जितके स्टँप आहेत त्यापेक्षा सहा स्टँप कमी आहेत. जर दीपाकडे मेरीपेक्षा चार स्टँप कमी असतील आणि या सर्वांकडे मिळून 149 स्टँप असतील तर दीपाकडे किती स्टँप आहेत?

(1) 27 (2) 29
(3) 31 (4) 43

Five friends were discussing about their treasure of stamps. Anu said to Deepa, 'If you give me eight stamps then you will have the same number of stamps that Lali has. If I give you my sixteen stamps then you will have stamps equal to those of Shama.' Total number of stamps that Anu and Deepa have is less than the number of stamps that Shama and Lali have. If Deepa has four stamps less than those of Mary and the total stamps that all these friends have is 149, then how many stamps does Deepa have ?

(1) 27 (2) 29
(3) 31 (4) 43

68. मेजवानीसाठी जमलेल्या कुटुंबियांनी दोघात मिळून एक भाताचे भांडे, तिघात मिळून एक डाळीचे भांडे, पाचात मिळून एक भाजीचे भांडे आणि सहा जणांनी मिळून एक श्रीखंडाचे भांडे, याप्रमाणे एकूण 108 भांडी पदार्थ मागवले. यामुळे कोणताही पदार्थ जास्त झाला वा कमी पडला नाही तर किती कुटुंबीय मेजवानीला उपस्थित होते?

(1) 30 (2) 60
(3) 90 (4) 120

Relatives who had gathered for a party had one bowl of rice between two, one bowl of dal among three, one bowl of vegetable among five and one bowl of shreekhand among six. In all they ordered 108 bowls of eatables; and no food was wasted or was it short. How many relatives were present for the party ?

(1) 30 (2) 60
(3) 90 (4) 120

69. अक्षरांची पुढील क्रमणिका वापरून अक्षरसमूह मालिका रचली आहे.

P A T N W G X M Q I R C H K J S Y U L Z V B F O

मालिका : P O Z T, ?, H Y J R, L C R U

प्रश्नचिन्हाच्या जागी तर्कशुद्ध पर्याय निवडा.

(1) M U J G (2) X V U G
(3) G V U G (4) X V Y W

A series of group of letters is designed using the following sequence of letters,

P A T N W G X M Q I R C H K J S Y U L Z V B F O

Series : P O Z T, ?, H Y J R, L C R U

Choose the logical option to replace the question mark ?

(1) M U J G (2) X V U G
(3) G V U G (4) X V Y W

70. जय गेव्हच्या तिप्पट वयाचा आहे. अमनचे वय गेव्हच्या वयाच्या दुप्पट आहे. जय आणि अमनच्या दोघांची वये एकत्र केली की शम्मीच्या वयाची निमपट मिळते. जर शम्मीचे वय 70 असेल, तर गेव्हपेक्षा मोठ्या असलेल्या ज्ञानचे, जो गेव्हपेक्षा दोन वर्षांनी मोठा आहे त्याचे वय किती?

(1) 5 (2) 7
(3) 9 (4) 11

Jay is three times older than Gave. Aman's age is twice of that of Gave. Addition of Jaya's and Aman's age is half of Shammi's age. If Shammi's age is 70, then what is the age of Dyan who is two years older to Gave ?

(1) 5 (2) 7
(3) 9 (4) 11

71. पुढे एक विधान व त्यामुळे अ, ब व क ही गृहीतके दिली आहेत. तुम्ही ते विधान व गृहीतके सत्य मानायची आहेत आणि ती गृहीतके दिलेल्या विधानात अंतर्निहीत आहेत वा नाहीत याचा निर्णय घेऊन त्यानुसार पर्यायाची निवड करायची आहे.

विधान : दोन तृतीयांशापेक्षा अधिक लोकसभा सदस्य हे "X" या पक्षाचे सदस्य आहेत.

गृहीतके :

अ . ''X'' पक्षाचा कोणीही सदस्य भ्रष्टाचारी नाही.

ब . निवडणुकीत फक्त 60% मतदारांनी मतदान केले.

क. लोकांनी ''X'' पक्षाला मते दिली कारण त्यांनी ''X'' पक्षाच्या निवडणूक जाहीरनाम्यावर विश्वास ठेवला.

पर्यायी उत्तरे :

(1) फक्त अ व क अंतर्निहीत आहेत (2) फक्त ब व क अंतर्निहीत आहेत

(3) सर्व अंतर्निहीत आहेत (4) यातील एकही अंतर्निहीत नाही

Below is given a statement followed by assunlptions a, b and c. You have to consider the statement and the following assumptions to be true and decide which of the assumptions is implicit in the statement and choose your option accordingly. Statement : More than two-third of Parliament members are members of party "x".

Assumptions :

a. None of the members of party "x" is corrupt.

b. Only 60% of voters cast their votes in the election.

c. People voted for party "x" because they believed in the election manifesto of the party "x".

Answer options :

(1) Only a and c are implicit (2) Only b and c are implicit

(3) All are implicit (4) None of these is implicit

72. **दीपक, ₹ 36,000 किंमत असलेली स्कूटर विकतो. तो पहिल्या ₹ 20,000 रुपयावर 8% सूट देतो. आणि नंतरच्या ₹ 10,000 रुपयावर 5% सूट देतो. पूर्ण रकमेवर 7% सूट देऊन मिळणाऱ्या रकमेइतकी रक्कम मिळविण्यासाठी राहिलेल्या ₹ 6,000 रुपयावर त्याने किती सूट द्यावी ?**

(1) 5% (2) 6%

(3) 7% (4) 8%

Deepak sells a scooter priced at ₹ 36,000. He gives a discount of 8% on the first ₹ 20,000 and 5% on the next f 10,000. How much discount should he offer on the remaining ₹ 6,000 if he is to allow 78 discount on the total ?

(1) 5% (2) 6%

(3) 7% (4) 8%

73. **पिशवीत 5 पांढरे, 4 लाल आणि 6 निळे चेंडू आहेत. या पिशवीतून अनमाधबक्याने तीन चेंडू काढले. हे सर्व चेंडू निळे असण्याची संभाव्यता निर्देशित करणारा पर्याय निवडा.**

(1) 1/91 (2) 2/91

(3) 3/91 (4) 4/77

There are 5 white, 4 red, and 6 blue balls in the bag. Three balls are drawn at random from the bag. Choose the option that represents the probability that all of them are blue.

(1) 1/91 (2) 2/91

(3) 3 191 (4) 4/ 77

74. **2000 साली शिक्षक दिन गुरुवारी होता तर 2001 साली प्रजासत्ताक दिन कोणत्या दिवशी होता ?**

(1) बुधवार (2) गुरुवार

(3) शुक्रवार (4) रविवार

If Teacher's Day was on Thursday in the year 2000, then the Republic Day was on which day in the year 2001 ?

(1) Wednesday (2) Thursday

(3) Friday (4) Sunday

75. **एक छोटे विमान हवा स्थिर असताना 320 किमी/ताशी वेगाने जाते. हवा 40 किमी/ताशी वेगाने कायम वाहात आहे. वाहत्या हवेच्या विरोधी दिशेला यात्रा करण्यास एकूण 135 मिनिटे लागतात. त्या विमानाला परतीच्या दिशेने हवेच्या दिशेने यात्रा करण्यास किती काळ (मिनिटात) लागेल ? (उड्डाण व जमिनीवर येण्यास लागणारा वेळ लक्षात न घेता)**

(1) 94.5 (2) 105

(3) 108.125 (4) 120

A small aeroplane can travel at 320 kmhour in still air. The wind is blowing at a constant speed of 40 km/hr. The total time for a journey against the wind is 135 minutes. What will be the time taken in minutes for the return

journey with the wind ? (Ignore take-off and landing time)

(1) 94.5 (2) 105

(3) 108.125 (4) 120

76. **तुमच्या भागात एक देऊळ आहे आणि अनेक भिन्नलिंगी व्यक्ती स्वत:च्या उपजीविकेसाठी येथे राहतात. त्यासाठी ते लोकांच्या मनात भीती निर्माण करून पैसे उकळतात. विभागातील एक जबाबदार अधिकारी म्हणून तुम्ही जिल्ह्यातील एका महाविद्यालयाच्या मनोविज्ञान विभागाला या समस्येचा अभ्यास करून अहवाल तयार करायला सांगितला. या अहवालाच्या आधारे तुम्ही –**

(1) जबाबदार संस्थांशी, लोकांना या परिस्थितीबाबत जागरूक करण्यासाठी कार्यक्रम आयोजित करण्यासंदर्भात संपर्क साधाल.

(2) शैक्षणिक संस्थांच्या मदतीने या लोकांसाठी कौशल्य प्रशिक्षण उपक्रम आयोजित कराल.

(3) तज्ज्ञांच्या मदतीने या लोकांशी संपर्क साधून त्यांना कौशल्य प्राप्तीसाठी व स्वउद्योजक होण्यासाठी मदत कराल.

(4) या लोकांच्या पुढाऱ्यांना भेटून लोकांच्या मनात अंधश्रद्धा निर्माण करणे थांबला असे सांगाल.

There is temple in your area and many different gender persons reside in this area for making their living by exhorting money by creating fear in the minds of other people. As a responsible officer of the area you request the head of the Psychology Department of one college in the district to study the problem and prepare a report. On the basis of this report you will -

(1) approach responsible institutions for organizing programmes to make people aware of this situation.

(2) with the help of educational institutions organize skill training programmes for these people.

(3) approach leaders of these persons and with the help of experts help them to acquire skills and become entrepreneurs.

(4) approach leaders of these people and ask them to stop inculcating superstitions in the minds of people.

77. **तुमच्या कचेरीतील एक व्यक्ती वेगळ्या वंशाची असून आणखी एक व्यक्ती दुसऱ्या धर्माची आहे. तुमच्या सहकाऱ्यांचा एक गट या दोन्ही व्यक्तींच्या त्यांच्या दिसण्यावरून, त्यांच्या पेहेराव्यावरून चेष्टा करतात व त्यांना अस्वस्थ करतात. यावर तुम्ही**

(1) या गटात सहभागी होणार नाही आणि गप्प बसाल.

(2) या गटाशी मैत्री कराल आणि हळू हळू त्यांना अशा चेष्टेमुळे व्यक्तीला काय वाटत असेल हे समजून घ्यायला मदत द्याल.

(3) या दोन व्यक्तींशी मैत्री कराल आणि त्यांना भावनिक आधार द्याल आणि त्यांना काही अतिरेकी पाऊल टाकण्यापासून वाचवाल.

(4) तुमच्या वरिष्ठांना या गटाला इतर व्यक्तींबरोबर सहाननुभूतीपूर्ण वागायला मदत देण्यासाठी कार्यक्रम आयोजित करण्याची विनंती कराल.

In your office there is one person of a different race and another person from a different religion. A group of your colleagues make fun of them due to their appearance and way of dressing and make them uncomfortable. You will,

(1) not join this group and keep quiet.

(2) befriend this group and slowly help them understand how a person feels of this treatment.

(3) befriend both these persons and give them emotional support and save them from taking any extreme step.

(4) request your seniors to organize some programme to help them to be empathetic with all persons.

78. **तुम्ही अशा भागात वसतीला आहात की जेथे पुढारी आणि गुंड यांनी संबंधित नागरी अधिकाऱ्यावर दबाव आणून अवैध बांधकाम केले आहे व फेरीवाले बसवले आहेत. जेव्हा तक्रार दाखल करण्याकरता, तुम्ही हे काम पाहात असलेल्या अधिकाऱ्याकडे गेलात तेव्हा तिने तुम्हाला सांगितले की तिला कोणतेही संरक्षण नसल्याने ती या लोकांविरोधात कोणतीही कृती करू शकणार नाही. तिने तुम्हाला असेही सांगितले की बहुधा शासन अशा अवैध कामांचे कायद्यात बदल करून त्यांचे कायदेशीर कामांत रूपांतर करते. तुम्ही यावर**

(1) या अधिकाऱ्याच्या कारणे दाखवून कृती न करण्याचा निषेध करण्यासाठी त्याच्या तोंडाला काळे फासाल.

(2) सरकारच्या, खासगी मालकीच्या जमिनीवरील अवैध बांधकामाला व फेरीवाल्यांना संरक्षण देण्याच्या पद्धतीला विरोध दर्शवणारे लेख व व्यंगचित्रे स्थानिक वृत्तपत्रांतून व सामाजिक माध्यमांतून प्रसारित कराल.

(3) गुंड, पुढारी आणि अवैध कामांतून लाभ घेणाऱ्या लोकांच्या अभद्र युतीच्या व स्वत:च्या जबाबदाऱ्या पार पाडायला तयार नसलेल्या अधिकाऱ्यांच्या विरोधात दबावगट संघटित कराल.

(4) परिस्थितीमुळे हताश होऊन स्वत: योग वर्गात दाखल व्हाल व भोवतालच्या अंदाधुंदीची काळजी करणे सोडून द्याल.

You are residing in the area where many leaders and goons are engaged in illegal constructions and hawking by pressurising civil officers. When you went to lodge a complaint with the officer in charge she told you that she is not in a position to take any action for want of any protection against these people. She also tells you that government usually makes such types of illegal work legal by making necessary changes in the laws. You will,

(1) blacken the face of the officer for protesting against inaction on her part under some pretext or the other.

(2) publish articles and cartoons in local newspapers and through social media about the trend of government giving protection to illegal constructions and hawking on private lands.

(3) organise pressure groups against nexus of goons, leaders, and people getting profits through illegal constructions

and officers who are not ready to execute their responsibilities.

(4) frustrated with the situation you will join a yoga class and stop worrying about the mess around you.

79. **तुम्ही तुमच्या मैत्रिणीने एका प्रतिष्ठेच्या शिष्यवृत्तीसाठी अर्ज केला आहे आणि तुम्हा दोघांपैकी एकीची निवड करण्यासाठी दोघांनाही मुलाखतीला निमंत्रित केले आहे. ही शिष्यवृत्ती म्हणजे तुमच्या ज्ञानभाषक क्षमतेचे निर्देशन आहे. तुमची मैत्रीण ही तुमच्याइतकीच सक्षम आहे. ती वंचित समूहातून आलेली असून या पायरीला पोहोचण्यासाठी तिने आणि तिच्या कुटुंबाने खूप कष्ट घेतले आहेत. या शिष्यवृत्तीची तिला खूपच गरज आहे आणि तरच तिला अभ्यास सुरू ठेवता येईल.**

(1) तुम्ही मुलाखतीला जाणार नाही आणि तुमच्या मैत्रिणींला शिष्यवृत्ती मिळू द्याल.

(2) तुम्ही मुलाखतीला जाल आणि जर तुमची निवड झाली तर समितीला तुमच्या मैत्रिणीला शिष्यवृत्ती देण्याची विनंती कराल.

(3) जर तुमची निवड झाली तर शिष्यवृत्ती स्वीकाराल आणि तुमच्या मैत्रिणीला आर्थिक मदत द्याल.

(4) जर निवड झाली तर दोन्ही व्यक्तींना पारितोषिकात, सहभागी करू द्यावे अशी विनंती कराल आणि मैत्रिणींना गरज असल्यास आर्थिक मदत कराल.

You and your friend had applied for one prestigious scholarship and you have been invited for interview for selecting one among you. This scholarship is an indication of your academic capabilities. Your friend is equally competent. She comes from a disadvantaged group and she and her family worked very hard to reach this stage. She is in dire need of this scholarship and only then can she continue with her studies. You will -

(1) not appear for the interview and allow your friend to get the scholarship.

(2) appear for the interview and if selected request the committee to award it to your friend by considering it as a special case.

(3) accept the scholarship if selected and help your friend financially.

(4) request the committee to allow both the persons to share the award if selected and help your friend financially if necessary.

80. **विभागाचे जिल्हाधिकारी म्हणून तुमच्याकडे विशीतील मुलांनी स्त्रियांची छेड काढल्याच्या अनेक तक्रारी समाजातील अनेक गटांकडून आल्या आहेत. तुम्हाला माहीत आहे की शाळा व महाविद्यालये पौगंडावस्थेतील विद्यार्थ्यांना अशा कोणत्याही अध्ययन उपक्रमात गुंतवत नाहीत की ज्यामुळे त्यांची ऊर्जा व्यक्तिगत परिपूर्तीकडे समाधान देणाऱ्या, समाजाच्या दृष्टीने उपयुक्त असणाऱ्या, ज्यातून सर्जक व बौद्धिक कामाची मागणी होते अशा ठिकाणी प्रवाहित होईल. अनेक किशोरवयीन विद्यार्थी हे शाळा व महाविद्यालयांच्या बाहेर आहेत आणि ते कोणत्याही परिश्रमांशिवाय धनवान व ऐषोरामी जीवनाची स्वप्ने पाहत असतात. यावर तुम्ही कोणता उपाय करण्याला प्राधान्य द्याल ?**

(1) जेथे हा त्रास जास्त आहे तेथे पोलीस संरक्षणाची व्यवस्था कराल.

(2) या छेड काढणाऱ्यांच्या गट बैठकी आयोजित करून, त्यांना त्यांचा गट संघटित करायला मदत देऊन, विविध युवा योजनांच्या साहाय्याने विभागातील विधेयक कामांत गुंतून जायला साहाय्य कराल.

(3) निवडक गैर-शासकीय संघटनांना विनंती करून स्त्रिया व मुलींची छेड काढणाऱ्यांना विधायक सामाजिक कार्यात सहभागी करून द्यायला सांगाल.

(4) स्त्रिया व मुलींना उचित पेहराव घालण्याची सूचना द्याल.

As the Collector of the area you have received many complaints of eve-teasing by teenagers from many groups of society. You are familiar with the fact that schools and colleges fail to engage adolescent students in any constructive learning programme that channelizes their energies in some personally fulfilling and socially useful, creatively and intellectually demanding work. Many of the adolescents are out of the schools and colleges, they dream of a wealthy and comfortable life without any effort. What will be your priority to solve this problem ?

(1) Arrange for police protection in the areas where this menace is rampant

(2) Arrange group meetings of eve-teasers, help them to organise groups and assist them to engage in constructive work in the area with the help of various youth schemes.

(3) Request selected non-government organizations to involve eve-teasers in some constructive social work.

(4) Suggest the women and girls to dress appropriately.

●●●

सीसॅट पेपर II – 2015

उत्तरतालिका

1 - d	2 - c	3 - a	4 - b	5 - c	6 - c	7 - b	8 - c	9 - d	10 - d
11 - c	12 - a	13 - c	14 - d	15 - a	16 - d	17 - c	18 - d	19 - d	20 - a
21 - d	22 - c	23 - b	24 - d	25 - d	26 - c	27 - d	28 - c	29 - d	30 - a
31 - b	32 - d	33 - c	34 - d	35 - c	36 - c	37 - d	38 - c	39 - d	40 - b
41 - c	42 - b	43 - a	44 - d	45 - c	46 - c	47 - d	48 - b	49 - c	50 - a
51 - cancel	52 - d	53 - b	54 - c	55 - d	56 - d	57 - b	58 - c	59 - a	60 - d
61 - d	62 - b	63 - cancel	64 - b	65 - c	66 - b	67 - cancel	68 - c	69 - b	70 - c
71 - d	72 - c	73 - cancel	74 - d	75 - b	76 - c	77 - b	78 - c	79 - d	80 - c